Міністерство освіти і науки України
Миколаївський національний аграрний університет

Факультет агротехнологій
Кафедра виноградарства та плодоовочівництва

ОВОЧІВНИЦТВО

Методичні рекомендації

до виконання практичних занять для здобувачів вищої освіти ступеня «бакалавр» спеціальності 201 „Агрономія” денної та заочної форм навчання

(частина II)

МИКОЛАЇВ
2018

УДК 635

О-32

Друкується за рішенням науково-методичної комісії факультету агротехнологій Миколаївського національного аграрного університету від _____ протокол №

Укладачі:

Н.В. Нікончук – к.с.-г.н., доцент кафедри виноградарства та плодоовочівництва, Миколаївський національний аграрний університет.

А.В. Дробітько – к.с.-г.н., доцент кафедри виноградарства та плодоовочівництва, Миколаївський національний аграрний університет.

Рецензенти:

О.А.Коваленко – к. с.-г. н., доцент кафедри рослинництва та СПГ, Миколаївський національний аграрний університет.

О.М. Дробітько – к. с.-г. н., голова ФГ «Олена» Братського району Миколаївської області.

© Миколаївський національний аграрний університет, 2018

ЗМІСТ

ПЕРЕДМОВА…… 4
ПРАКТИЧНА РОБОТА 1. ОСОБЛИВОСТІ ВЛАШТУВАННЯ РІЗНИХ ВИДІВ УТЕПЛЕНОГО ГРУНТУ……..... 5
ПРАКТИЧНА РОБОТА 2. ВИВЧЕННЯ БУДОВИ ПАРНИКІВ ТА СПОСОБИ ЇХ ОБІГРІВУ…….. 14
ПРАКТИЧНА РОБОТА 3. ВИВЧЕННЯ БУДОВИ ЗИМОВИХ ТЕПЛИЦЬ 21
ПРАКТИЧНА РОБОТА 4. ҐРУНТИ І СУБСТРАТИ ДЛЯ СПОРУД ЗАКРИТОГО ГРУНТУ…….. 34
ПРАКТИЧНА РОБОТА 5. РОЗРАХУНКИ ПОТРЕБИ РОЗСАДИ ДЛЯ ВІДКРИТОГО ГРУНТУ І ГРУНТОСУМІШІ ДЛЯ ВИРОЩУВАННЯ РАННІХ ОВОЧІВ…….. 42
ПРИКЛАДИ РОЗВ'ЯЗАННЯ ЗАДАЧ……. 50
ЗАВДАННЯ ДЛЯ САМОСТІЙНОГО РОЗВ’ЯЗАННЯ……. 67
СПИСОК РЕКОМЕНДОВАНОЇ ЛІТЕРАТУРИ……... 74

ПЕРЕДМОВА

У літньо-осінній період основну частину овочів вирощують у відкритому грунті, а в зимово-весняний надходження їх різко зменшується.

Для цілорічного забезпечення населення свіжими овочами виробництво їх у несезонний період збільшують за рахунок вирощування у спорудах закритого ґрунту.

Закритим грунтом називають площу побудованих чи спеціально пристосованих споруд, де підтримується сприятливий природний або штучний мікроклімат для вирощування овочевих культур у несезонний період. Завданням закритого ґрунту є вирощування розсади для відкритого і закритого, ґрунту, цілорічне або сезонне (в зимово-весняний період) виробництво овочевої продукції, одержання насіння тепличних сортів і гібридів, а також дорощування маточників дворічних культур перед висаджуванням їх у відкритий ґрунт.

У спорудах закритого ґрунту збирають урожаї, в 10-15 разів вищі, ніж у полі.

Останнім часом значно розширився асортимент овочевої продукції, яку вирощують у спорудах закритого ґрунту. Крім огірків, помідорів, зеленої цибулі у господарствах вирощують петрушку, редиску, кріп, перець, баклажани, кабачки, кавуни, диню та інші культури.

ПРАКТИЧНА РОБОТА 1
ОСОБЛИВОСТІ ВЛАШТУВАННЯ РІЗНИХ ВИДІВ УТЕПЛЕНОГО ГРУНТУ

Мета: за посібниками і методичними вказівками вивчити конструкцію різних видів утепленого ґрунту.

Завдання для самостійної роботи. 1. Вивчити влаштування групового безкаркасного укриття, зазначити його розміри, описати технологію використання.

2. Ознайомитися з облаштуванням групового тунельного плівкового укриття. Накреслити його схему, зазначити розміри. Описати, з якого матеріалу виготовляють каркас тунельного укриття та види укривних світлопрозорих матеріалів.

3. Ознайомитися з будовою розбірного переносного укриття УРП-20. Накреслити елементи його конструкції і зазначити їх розміри. Описати, з якого матеріалу виготовляють каркас і зазначити основні техніко-експлуатаційні характеристики.

4. Скласти технологічну схему використання розглянутих видів утепленого ґрунту за календарними строками.

До закритого ґрунту належать утеплений ґрунт і культиваційні споруди.

Утепленим ґрунтом називають захищені від несприятливих умов ділянки ґрунту, які використовуються в той період, коли погодні умови ще не дозволяють вирощувати овочі у відкритому ґрунті. Укриття можуть бути індивідуальні і групові. Застосовуються два способи групових укриттів: каркасний і безкаркасний. Каркасний

спосіб має два різновиди укриття: аркове (тунельне) та із рам (панельне). Панельне укриття відрізняється від двохсилих парників відсутністю бокової обв'язки.

В якості укривного матеріалу за влаштування укриттів утепленого грунту використовують різні види синтетичної плівки. В останні роки більш поширеним укривним матеріалом є агроволокно.

Використання утепленого ґрунту дає можливість вирощувати ранні овочі і дешеву розсаду овочевих культур для відкритого ґрунту. Без великих капіталовкладень продукція з нього надходить на 20-30 днів раніше, ніж з відкритого ґрунту, а собівартість її знижується в 4-5 разів порівняно з продукцією, вирощеною в культиваційних спорудах. Незначний об'єм капіталовкладень, простота організації і будівництва та догляду за рослинами дає змогу значно збільшити площу утепленого ґрунту та виробництво дешевих овочів і розсади.

У виробництві розрізняють такі види утепленого грунту: холодні грядки і розсадники; заглиблення; парові грядки, гребені і заглиблення: утеплені розсадники; теплофіковані ділянки.

Холодні грядки закладають на родючих легких і середньосуглинкових ґрунтах. Під зяблеву оранку вносять по 60-100 т/га гною. Рано навесні вносять мінеральні добрива, розпушують ґрунт і проводять сівбу.

Холодні розсадники - це влаштовані на підготовленій площі короби або тимчасові переносні плівкові покриття. На ніч і в холодну погоду вдень їх накривають матами, папером, рогожами тощо. Як каркас для плівкового покриття використовують дуги з дроту, ліщини, лози. Залежно від призначення розсадники можуть бути на

біологічному або технічному обігріві.

Заглиблення (борозни глибиною 20-25 см) нарізують на підготовлених ділянках (плугом або підгортачем) і в них висівають насіння чи висаджують розсаду. При несприятливій погоді рослини мульчують плівкою або накривають іншими матеріалами. Під час догляду за рослинами борозни поступово засипають землею.

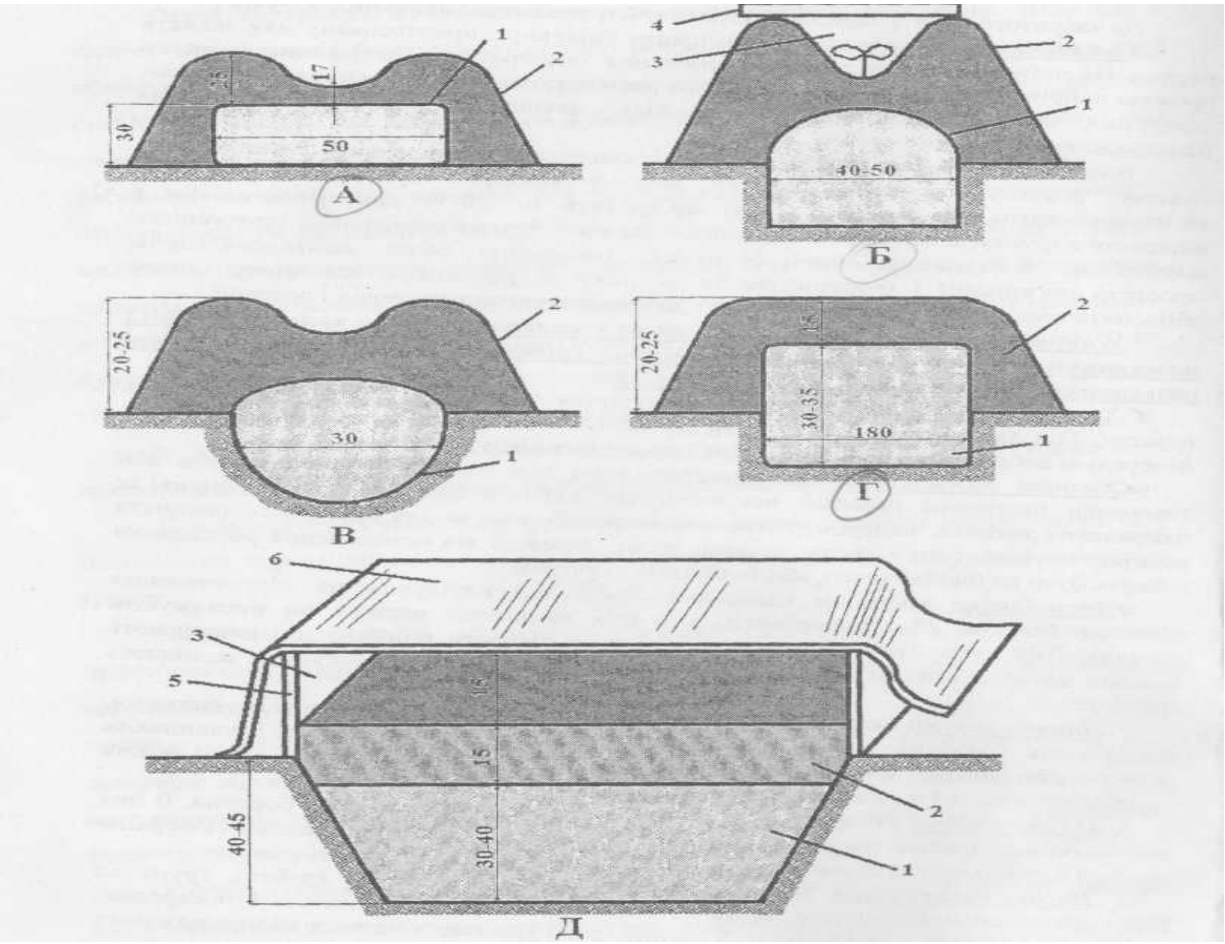

Рис. 1. Утеплений ґрунт на біологічному обігріві (поперечний розріз):

Парові грядки влаштовують на площах довільної ширини і довжини. Накладають біопаливо шаром 20-30 см, злегка його ущільнюють і насипають ґрунтосуміш (землю) товщиною 18-20 см. Потім їх вирівнюють, злегка ущільнюють і висівають насіння чи висаджують розсаду (рис. 1).

А- парова купа; Б - парова яма з додатковим укриттям сходів; В - паровий гребінь; Г - парова грядка; Д - теплий розсадник; 1 - біопаливо; 2 - грунт; 3 - повітряний простір під накриттям; 4 - скло; 5 - бічні дошки короба; 6 — солом'яна мата (розміри у сантиметрах).

Парові гребені утворюють плугом або підгортачем, нарізуючи борозни. В них накладають біопаливо шаром 20-30 см і з обох боків нагортають землю. Поверхню гребеня вирівнюють, ущільнюють і проводять сівбу або висаджують розсаду.

Парові заглиблення влаштовують так само, як і парові гребені. Ґрунт на біопаливо насипають шаром до 30-35 см, вирівнюють, ущільнюють і посередині роблять заглиблення на 15-18 см. У заглиблення висівають насіння або висаджують розсаду.

Утеплені розсадники обладнують так. У котлован глибиною 60 см закладають біопаливо і злегка ущільнюють його. Через 5-7 днів на нього насипають ґрунтосуміш шаром 20-25 см, ущільнюють і висівають насіння або висаджують розсаду. При зниженні температури їх накривають парниковими рамами або поліетиленовою плівкою.

Теплофіковані ділянки здебільшого розміщують поблизу ТЕЦ, ДРЕС та інших джерел теплоносіїв і обігрівають за допомогою гарячої води, пари або електроенергії. На глибині 30-50 см укладають труби, по яких подається гаряча вода з температурою 35-40°С. При використанні електроенергії застосовують спеціальний тепловий кабель (дріт), який вкладають на дно котлована в ізоляційний матеріал (шлак, пісок або в гончарні трубки). Для обігріву використовують струм напругою 127-220 В. При пропусканні струму

кабель нагрівається до 50-55°С і обігріває ділянку.

При вирощуванні ранніх овочів і розсади з метою захисту росин від приморозків і короткочасного зниження температури застосовують додаткове утеплення (покриття). Всі види покриття поділяють на 2 групи: прозоре і непрозоре.

Прозоре покриття (скло, синтетичні плівки) застосовують постійно або протягом найбільш несприятливого періоду. Його встановлюють при переході до плюсової температури повітря, за 7-10 днів до висаджування розсади чи висівання насіння або відразу після проведення цих робіт.

Непрозоре покриття (мати, рогожі, мульчуючий папір тощо) використовують вночі, коли спостерігається зниження температури повітря (зрідка вдень під час приморозків або холодних вітрів).

В овочівництві використовують два типи прозорих плівкових покриттів: каркасне і безкаркасне.

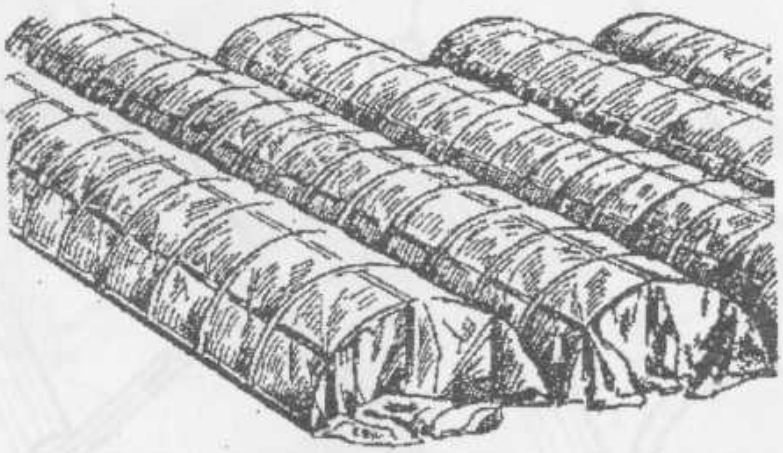

Рис. 2. Тунельне плівкове покриття

Каркасне, в свою чергу, поділяється на тунельне і шатрове. Тунельне (рис. 2) роблять з дуг, кінці яких на 15-20 см закріплюють у ґрунт або приварюють до каркаса. Дуги розміщують через 1 м і з'єднують рейкою або зварюють дротом. Щоб плівка не провисала, у 2-3 ряди по каркасу натягують шпагат або тонкий дріт. По боках плівку присипають землею. З південного боку її доцільно прикріпляти до рейки. Це створюватиме зручність для провітрювання і догляду за рослинами. Торці плівки збирають у пучок і прикріплюють до закріплених у ґрунті кілків. Тунельні покриття будують переважно з шириною біля основи 0,9-1 м і висотою 0,4-0,6 м, довільної довжини. посередині кроков натягують шпагат. По боках

плівку присипають землею або закріплюють у дерев'яні рейки. Шатрове покриття має двосхилий каркас і може бути дерев’яним або металевим (рис. 2). Складається воно з кроков, які по гребеню і біля основи зв'язують рейками. Відстань між кроквами 2 м, щоб плівка не провисала.

При застосуванні <u>*безкаркасного*</u> покриття плівку розстелюють по поверхні грунту відразу після сівби. Краї її між грядками присипають землею. Для створення теплового ефекту за 30-35 см від країв плівки перед покриттям доцільно нагорнути ґрунт (валки) висотою 10-15 см. Утворення валків і розстелення по них плівки здійснюють механізовано одночасно з сівбою. При безкаркасному покритті доцільно застосовувати перфоровану плівку.

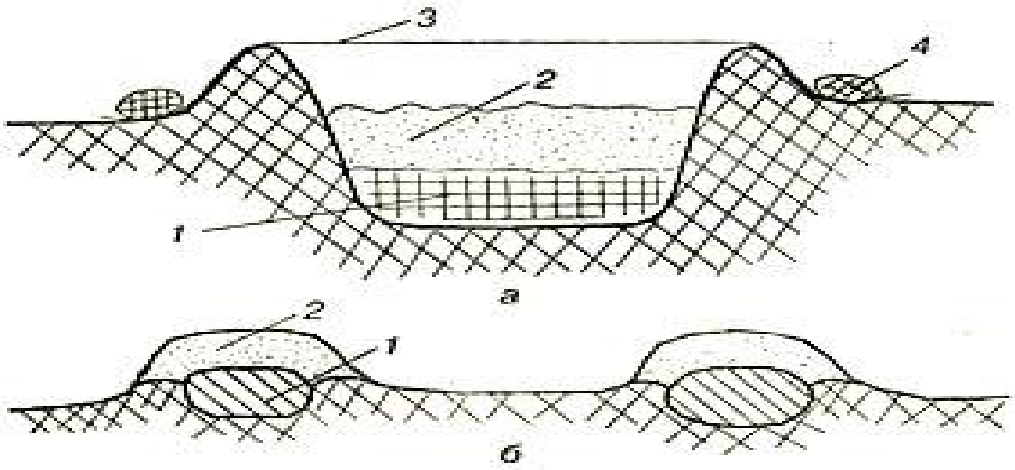

Безкаркасне плівкове укриття (рис. 3). Строки надходження товарного врожаю при застосуванні безкаркасного плівкового покриття прискорюються на 15-20 днів і більше. За даними Донецької овочебаштанної дослідної станції, під безкаркасним плівковим покриттям доцільно вирощувати огірки, диню, кавуни і ранню картоплю. Після настання сприятливих кліматичних умов плівкове покриття знімають.

Рис. 3. Безкаркасні плівкові укриття: а — утеплена гряда, б — утеплені гребені: 1 — біопаливо; 2 — грунт; 3 — світлопрозора плівка; 4 — камені, що утримують плівку

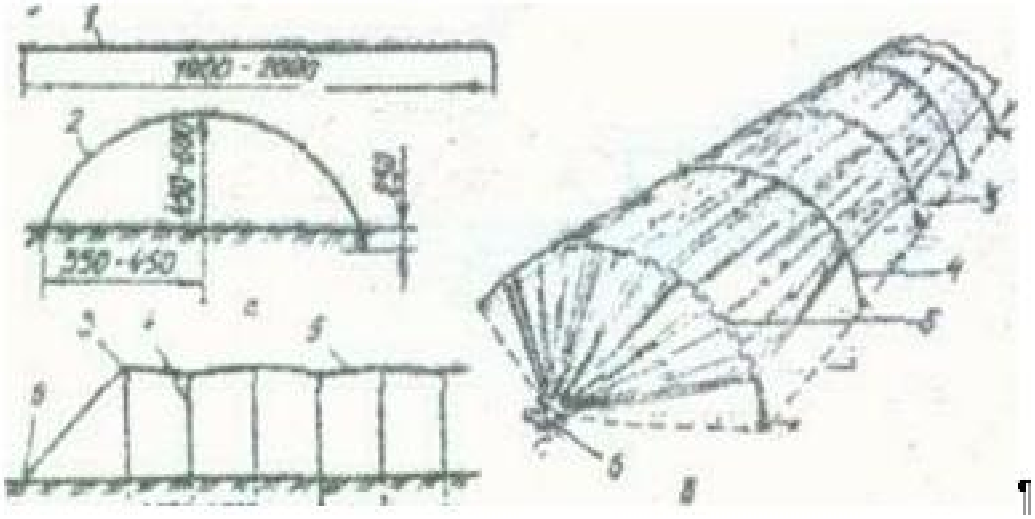

Аркові тунельні укриття – це прості групові укриття (рис. 4).

Рис. 4. Групове каркасне укриття тунельного типу: а – заготовка і арка каркасу; б – схема розміщення деталей тунелю; в – загальний вид тунельного укриття; 1 – заготовка з дроту; 2 – арка каркасу; 3 – опорні арки; 4 – закріплювальні арки; 5 – укривний матеріал; 6 – кілок для кріплення шпагату і укривного матеріалу

Кінці арок встромлюють у землю на глибину 15-20 см. Відстань між арками – 1-1,5 м. Залежно від використання укриттів ширина захищеної ділянки грунту може бути 70-120 см, висота укриття – 45-60 см.

Довжина тунелю - 10-100 м. Щоб каркас укриття був міцний і накриття не провисало, арки впродовж між собою у кілька рядів зв'язують шпагатом або м'яким дротом, а в торцях кінці натягнутого шпагату прикріплюють до кілків, вбитих у землю. Зверху на каркас накладають полотнище плівки або агроволокна шириною 1,4-1,6 м. Краї укривного матеріалу вздовж каркасу присипають землею. В торцях тунелю плівку або агроволокно збирають жмутом і прив'язують до кілків, вбитих у землю.

Розсаду холодостійких овочевих культур у такі укриття висаджують на 1-2 тижні раніше, а тепловимогливих – на 2-3 тижні раніше як у відкритий грунт.

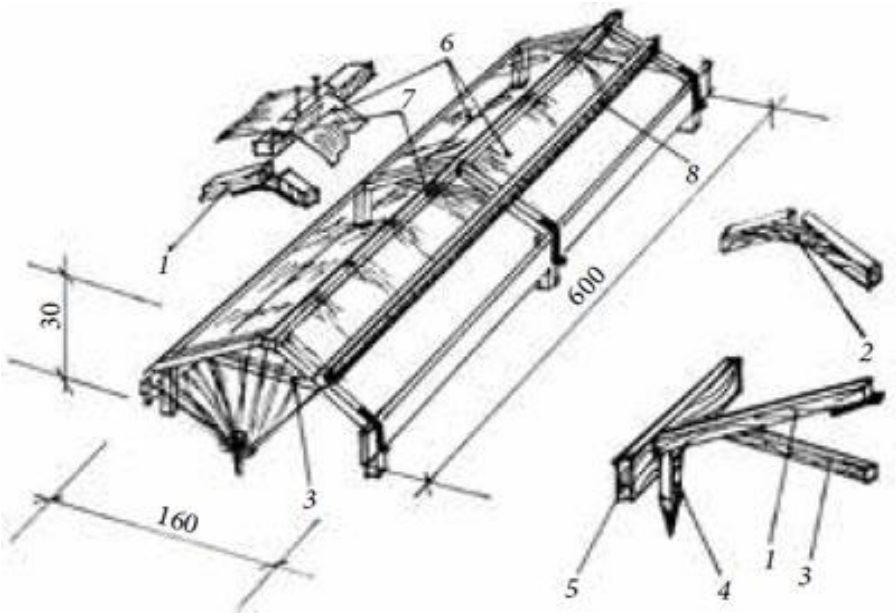

Укривне розбірне переставне (УРП-20) використовують як наземний переносний парник на біологічному обігріві для вирощування розсади, призначеної для відкритого грунту, а також для вирощування овочевої продукції (рис. 5).

Рис. 5. Разбірно-переносне укриття (разміри в см): *1* – стропильний брус; *2* – накладка; *3* – стяжка; *4* – кілок; *5* – бортова дошка; *6* – плівкове укриття; *7* – гребеневий брус; *8* – бобіна

З боків на вертушках закріплюють торцеві дошки довжиною 1,6 м. Зверху крокви з'єднують гребеневим брусом. На зібраний каркас укриття зверху накладають полотнище плівки або агроволокна шириною 2,8-3 м і закріплюють його планкою в перерізі 1х2 см, прибитою цвяхами до з'єднувального бруса.

Три - чотири каркаси довжиною 5-6 м кожний встановлюють в один ряд торцевими боками. Завдяки такій конструкції всередині створюються сприятливі температурні умови повітряного режиму. Влаштування такого укриття дає змогу вирощувати високостеблові рослини. Завдяки простій конструкції каркасу укриття можна швидко зібрати на місці. Каркаси встановлюють на відстані 70 см один від одного або стрічками – два ряди на відстані 70 см. Відстань між стрічками повинна становити 5 м, щоб можна було заїхати транспортомдля завезення грунтосумішки і вивезення розсади. За необхідності каркаси не розбираючи можна легко перенести на іншу ділянку.

Контрольні питання

1. Вкажіть види утепленого грунту.
2. Назвіть основні елементи конструкції безкаркасного плівкового укриття .
3. Назвіть основні елементи конструкції аркового тунельного укриття.
4. Назвіть основні елементи конструкції УРП-20.
5. Які укривні матеріали використовують за влаштування різних видів утепленого грунту ? Охарактеризуйте їх.
6. Вкажіть переваги агроволокна перед синтетичною плівкою.

ПРАКТИЧНА РОБОТА 2
ВИВЧЕННЯ БУДОВИ ПАРНИКІВ ТА СПОСОБИ ЇХ ОБІГРІВУ

Мета: вивчити основні конструктивні особливості і технічні характеристики парників з біологічним і технічним обігрівом, засвоїти принцип будови і роботи системи водяного обігріву та електрообігріву в парниках.

Завдання для самостійної роботи. 1. За макетами і рисунками розглянути конструкції парників з біологічним, електричним і водяним обігрівом.

2. Накреслити поперечний розріз парника з різними видами обігріву, парникову раму, парниковий короб. Зазначити розміри окремих деталей парника, їх назви.

3. Виписати основні технічні характеристики розглянутих типів парників.

Культиваційні споруди - це капітальні будівлі з штучним обігрівом для вирощування культур у несезонний період. Температурний режим, вологість, живлення і в разі потреби освітлення регулюють у цих спорудах за допомогою різного обладнання і апаратури. На відміну від утепленого грунту, який використовують від кількох днів і тижнів до 2-3 місяців, у культиваційних спорудах овочі вирощують протягом 5-12 місяців.

Основними конструктивними типами культиваційних споруд є парники й теплиці.

Парники - найдавніший і ще досить поширений вид споруд

закритого ґрунту. Призначені вони для вирощування розсади для відкритого грунту і овочевої продукції.

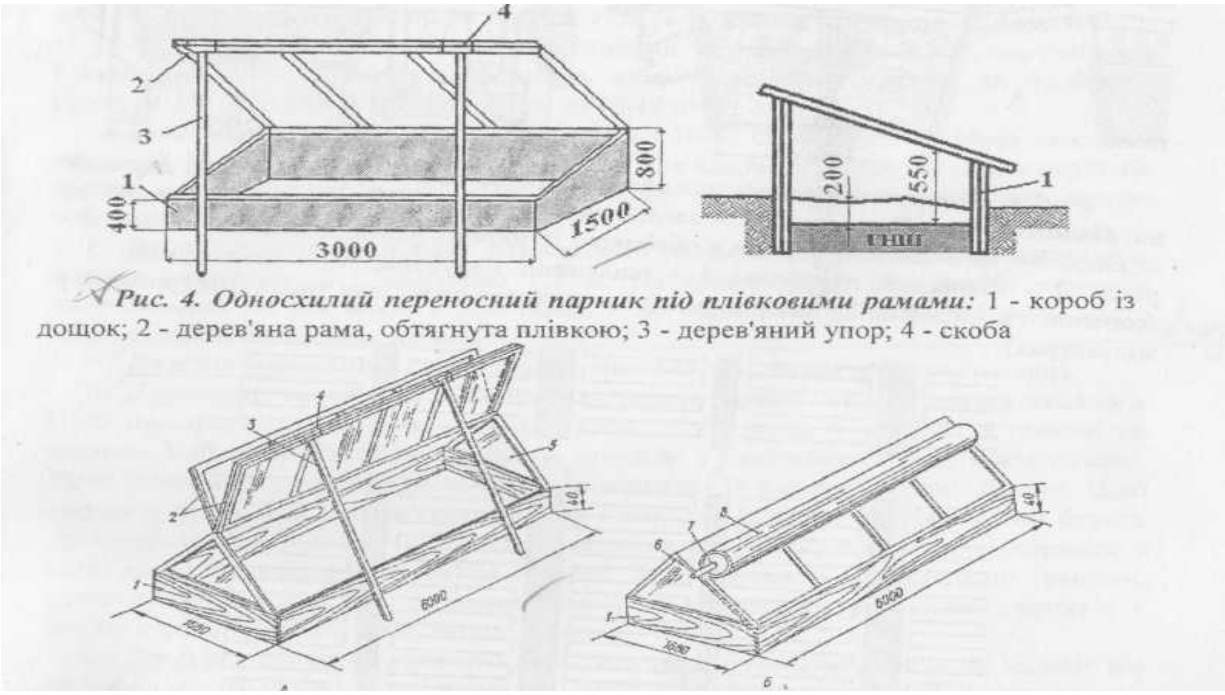

За конструкцією парники поділяють на одно - і двосхилі. Вони бувають заглибленими або наземними. Наземні парники, в свою чергу, поділяють на стаціонарні і переносні (рис. 6).

Рис. 6. *Двосхилий парник переносний на біологічному обігріві під плівкою:* 1 - короб; 2 - рами; 3 - дерев'яні упори; 4 - скоби; 5 - торцове покриття; 6 - труба або металевий прут; 7 - штир; 8 - плівкове накриття, змотане на бобіну

Для вирощування розсади і ранніх овочів найбільш придатні заглиблені парники. У наземних та двосхилих гірше зберігається тепло, тому їх використовують у більш пізні строки.

Обігрів парників може бути біологічним, технічним і сонячним. За строками використання розрізняють ранні, середні і пізні парники. Ранні парники на біологічному або технічному обігріві закладають наприкінці січня - на початку лютого, середні - з другої половини лютого - на початку березня, а пізні - з середини березня. Залежно від

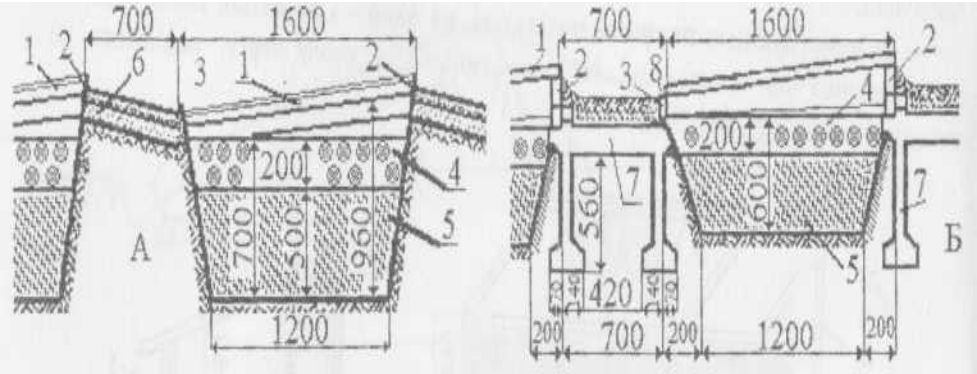

Рис. 7. *Поперечний розріз заглибленого (котлованого, російського) парника на біологічному обігріві:*

призначення парники можуть бути теплими, напівтеплими і холодними. У теплих температуру підтримують у межах 20-28°С. їх використовують переважно для вирощування сіянців, ранньої розсади і теплолюбних культур у зимовий період. У напівтеплих парниках температура в нічний час знижується до 10-18°С, тому їх закладають у дещо пізніші строки для вирощування розсади і ранніх овочів. Холодні парники закладають без будь-яких засобів обігріву (крім сонячного) і використовують у ранньовесняний період (рис. 7).

А - заглиблений парник з дерев'яною обв'язкою на лежнях; Б - заглиблений парник з обв’язкою із збірних залізобетонних деталей; 1 - рами; 2 - північний парубень; 3 - південний парубень; 4 - грунтосуміш; 5 - біопаливо; 6 - лежень; 7 - опорна рама; 8 - металева скоба для упора рам (розміри у міліметрах)

У виробництві найбільш поширені двадцятирамні парники, які складаються з котлована, короба (вінця) і рами. Розміщують такі парники у напрямі зі сходу на захід з похилом парникових рам на південь.

Котлован парників має трапецієподібну форму. Стінки його вертикальні або пологі. Глибина становить 50-70 см, довжина -

здебільшого на 20 парникових рам.

Короби виготовляють з дерева або залізобетону секціями 6,4 м завдовжки (на 6 парникових рам). Ширина короба по зовнішньому периметру становить 160 см і відповідає довжині парникової рами. Для створення відповідного кута похилу для проникання у парник світла і стоку дощової води південний бік короба роблять на 10-20 см нижчим від північного або заглиблюють його. Щоб рами не сповзали, на південному боці короба з внутрішнього боку роблять паз глибиною 2,5-3 см або зовні набивають планку. Щоб короб не вгинався між поздовжніми боками, через кожні 210 см встановлюють бруски (5х5 см).

Парникову раму виготовляють з 4 дерев'яних брусків (5,5х4,5 см) і 3 внутрішніх шпросів (4,5х3 см). Довжина рами становить 160, ширина - 106 см. Брусок, яким раму кладуть на південний бік короба, повинен бути на 1 см тоншим, щоб не утруднювався стік води. Бруски з'єднують у шип і скріплюють дерев'яними кілками, а кути рам - металевими трикутниками. Перед складанням бруски і шпроси просочують антисептиком, шпаклюють кути і щілини замазкою та фарбують суриком. Це збільшує їх довговічність до 10-12 років.

Склять рами склом 2-3 мм завтовшки і 30-40 см завдовжки. Маса заскленої рами - 18-20 кг. Останнім часом замість рам для накриття середніх І пізніх парників почали застосовувати плівку. Це здешевлює їх конструкції, полегшує працю робітників під час догляду.

Вночі і в холодну погоду для кращого зберігання тепла парники вкривають матами довжиною 2 і шириною 1,2 м. На кожну раму для

ранніх парників виготовляють по дві мати, а для пізніх - по одній. Тепер солом’яні мати часто замінюють синтетичними плівками.

У котловані парників з технічним обігрівом у нижній частині розміщені елементи обігріву (труби, електричні нагрівні дроти, канали калориферного обігріву). Нагрівні елементи зверху засипані шаром піску 8-10 см для рівномірного розподілу тепла по всій поверхні під грунтосумішкою і для акумулювання тепла, зверху – шар грунтосумішки.

Вінець (обв'язка) парника виготовляється по периметру котлована з круглих дерев’яних балок діаметром 10-15 см або із збірних залізобетонних деталей чи інших матеріалів і є опорою для парникових рам. Стандартний парник має довжину 21,2 м, ширину 1,6 м. Його накривають 20—ма парниковими рамами. Котлован парника по довжині спрямований із заходу на схід, тому поздовжні балки вінця називають північним і південним парубнями. Закріплюють їх на поперечних балках, які називають пересовами, якщо вони розміщені впоперек котлована, або лежнями, коли вони розміщені на доріжках між сусідніми котлованами.

Вінець із залізобетону складається з окремих деталей: лежнів довжиною 82 см, шириною 20 см і товщиною 8 см; обв’язка монтується з окремих плит довжиною 211 см, товщиною 5 см. Ширина плити південного парубня - 15 см, а північного – 20 см.

Конструкції каркаса (вінця) парників з бетонними парубнями з біологічним і технічним обігрівом істотно не відрізняються. Вони мають лише різні за будовою обігрівні елементи.

Електрообігрів – найбільш досконалий спосіб забезпечення

теплом культиваційних споруд, при якому можна точно підтримувати встановлений температурний режим і легко автоматизувати керування цим процесом.

Для влаштування системи обігріву парників з електричним обігрівом найчастіше використовують такі типи нагрівних елементів як: стальний оцинкований провід в ізоляційній трубі або стальний провід, ізольованій в стальній стяжці

Водяний обігрів парників. Парники з водяним обігрівом мають звичайну обв'язку із збірних залізобетонних деталей. Парник обігрівається подачею гарячої води в труби підґрунтового і повітряного обігріву. В котлованах парників глибиною 0,5 м на теплоізоляційному шару з жужелиці або керамзиту на спеціальні підкладки укладають дві металеві труби діаметром 8-10 см з невеликим нахилом в один бік, щоб у разі потреби можна було випускати воду. Для рівномірного розподілу тепла зверху труб насипають пісок шаром 5 см, поверх піску насипають поживну грунтосуміш шаром 15-20 см. Над грунтосумішкою з внутрішнього боку парубків труби надґрунтового обігріву діаметром 5-7,5 см закріплюють на кронштейнах. Одночасно можна ввімкнути або перекрити циркуляцію води в 100 (5 парників) або 240 рамах (12 парників). Вода в системі труб циркулює зі швидкістю 0,4 м/с. Розрахунковий перепад температури 10º С (на вході в регістр і виході) У кожній рамі 4 м труб. Максимальна витрата теплоти – 1,26 кДж/год на одну раму площею 1,5 м^2. Температура теплоносія для обігріву парників 40-45º С для повітряного обігріву і 40-7045º С – для підґрунтового

Наземні парники від заглиблених різняться тим, що не мають котлована.

Двосхилий парник за зовнішнім виглядом нагадує малогабаритну теплицю. Щоб поліпшити освітлення протягом доби, їх будують у напрямі з півночі на південь. Крокви по гребеню з'єднують бруском з глибокими з обох боків пазами. Рами нижнім боком кладуть на короб, а верхнім - у паз гребеневого бруска. Щоб зверху у парник не просочувались вода і холодне повітря, на гребеневий брусок прибивають тонку дошку (дашок). У виробництві поширені двосхилі парники з шатровим плівковим накриттям. Торці їх закривають трикутними рамами, обтягненими плівкою або забитими фанерою. Недоліком двосхилих парників є великі втрати тепла у вітряну погоду і вночі.

Контрольні питання

1. Яке призначення парників?
2. Як поділяють парники за конструктивними особливостями і будовою покриття?
3. Вкажіть розмір парникової рами.
4. З яких елементів складається заглиблений парник?
5. Які особливості влаштування і принцип роботи системи електрообігріву ґрунту в парниках?
6. Назвіть способи обігріву парників?
7. Який принцип роботи системи водяного обігріву в парниках?
8. Вкажіть параметри теплоносія системи обігріву в парниках.

ПРАКТИЧНА РОБОТА 3
ВИВЧЕННЯ БУДОВИ ЗИМОВИХ ТЕПЛИЦЬ

Мета: вивчити особливості будови зимових ангарних теплиць.

Завдання для самостійної роботи. 1. Ознайомитися в натурі з конструкціями теплиць. Розглянути технологію кріплення скла і механізм управління системою вентиляції.

2. Зробити ескіз поперечного розрізу теплиці, на якому показати фундамент, елементи даху, бічні стіни, розташування припливної та витяжної вентиляції.

3. На основі ескізу в лабораторному зошиті накреслити схему поперечного розрізу теплиці ангарного типу.

4. Виписати основні технічні характеристики варіантів аграрних теплиць.

Теплиці - найбільш удосконалений вид закритого ґрунту. Вони на відміну від парників мають великі розміри, що дає змогу всі роботи виконувати в приміщенні. У теплицях легше створювати сприятливий для рослин мікроклімат і є можливість механізувати всі виробничі процеси. Основним призначенням їх є вирощування у несезонний період овочевої продукції і розсади для закритого й відкритого ґрунту. Теплиці будують з різних матеріалів. Період використання теплиць з дерев’яним каркасом становить 10-15, а з металевим - 25-30 років і більше. Подовжують період експлуатації теплиць обробкою антисептиками і фарбуванням у білий колір всіх дерев'яних конструкцій. Залізні деталі оцинковують, вкривають протикорозійною і алюмінієвою фарбами.

При будівництві і використанні теплиць розрізняють такі види площі: будівельну (зовнішні параметри теплиці), інвентарну (внутрішні параметри теплиці), корисну (площа, на якій вирощують рослини, за винятком центральних проходів).

Теплиці складаються з фундаменту, каркаса, бічних і торцевих стін та світлопроникного даху. Щоб запобігти деформації перекриття, при будівництві теплиць фундамент закладають на глибину промерзання ґрунту. Висота і будова стін значно впливають на світловий та тепловий режими теплиць. Нижню частину стіни (над фундаментом) називають цоколем. Вона, дещо розширена і будується з цегли або залізобетону. Надцокольну частину стіни роблять переважно з прозорих матеріалів, що поліпшує світловий режим у теплицях. В ангарних теплицях для поліпшення теплового режиму торцеві стіни іноді мурують із цегли.

Охолодження теплиць через стіни і покрівлю залежить від висоти, теплопровідності покривних матеріалів та співвідношення їх поверхні і площі. Теплиці з більшою площею, засклені і низькі завжди менше охолоджуються, ніж високі, менші за розміром і плівкові.

Проникання світла в теплиці залежить від кута падіння сонячних променів, прозорості покривних матеріалів, співвідношення прозорих і непрозорих частин покриття, розмірів конструкцій (ферм стовпів, балок) усередині споруди, а також розміщення їх відносно сторін світу. Прозорий дах теплиці будують майже під прямим кутом до напряму сонячних променів. Найвищу частину даху називають гребенем, горизонтальні елементи каркаса, розташовані нижче від

гребеня і паралельні йому, - прогонами, а основні елементи даху - кроквами. Крокви і стовпи, з'єднані між собою, називають фермами. До каркаса прикріплюють шпроси, на які кладуть скло. Важливим елементом даху теплиць є влаштування вентиляційної системи (фрамуг, кватирок). Розміщення їх і сумарна площа повинні забезпечувати нормальну вентиляцію споруд і запобігати протягам.

За конструкцією теплиці поділяють на одно- і двосхилі та шампіньйонниці.

Односхилі теплиці - це найбільш застарілі конструкції. Вони здебільшого дерев'яні, з одним заскленим схилом (дахом), спрямованим на південь.

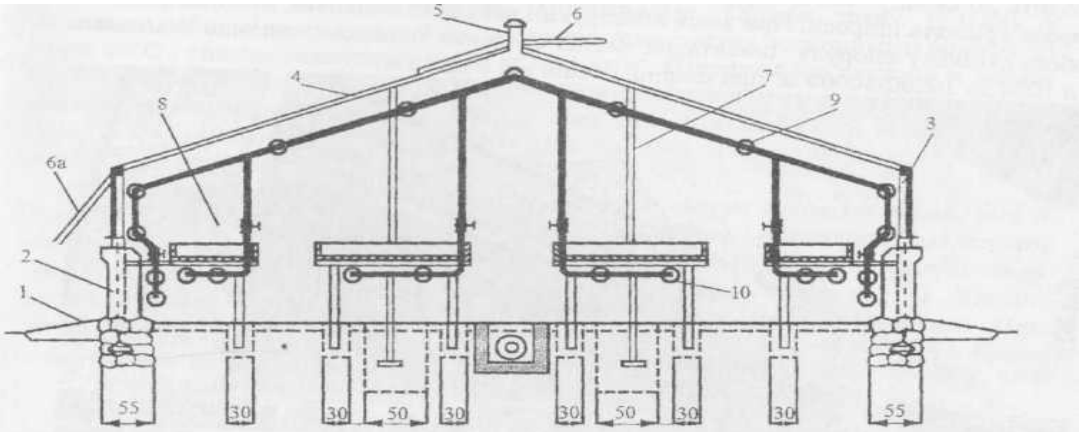

Двосхилі теплиці (рис. 8) будують по гребеню з півночі на південь з двома схилами. Кут похилу даху - 25-30°. У таких теплицях більш рівномірне освітлення внутрішньої площі. Конструкції їх переважно металеві, залізобетонні (зрідка дерев'яні і комбіновані.

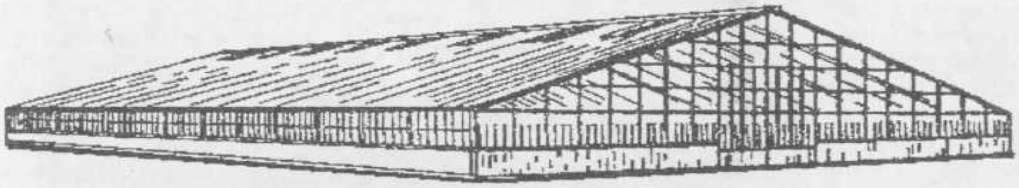

Рис. 9. Ангарна теплиця

Ангарні теплиці (рис. 9) - це двосхилі неспарені споруди, які кріпляться на несучих конструкціях і не мають стояків.

Кут похилу даху в них - 25-30°. Розрізняють ангарні і блокові двосхилові теплиці. Ангарні теплиці характеризуються постійним сприятливим температурним режимом і пристосовані для механізації і автоматизації всіх процесів.

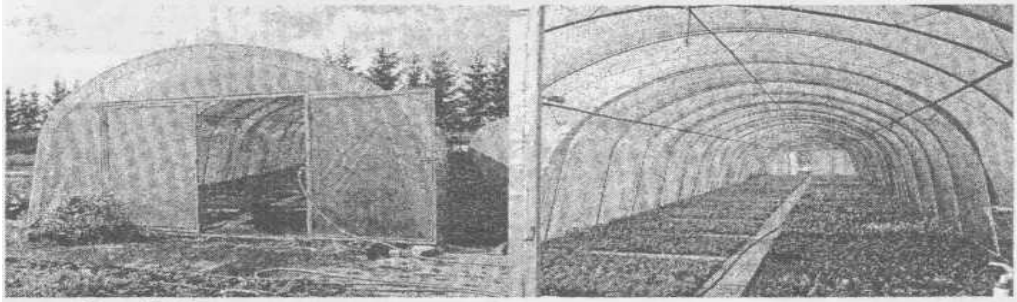

Рис. 10. Пересувна аркова теплиця

Пересувні теплиці (рис. 10) здебільшого малогабаритні споруди. Площа однієї секції - 15 м^2, висота їх - 1,6-1,8 м. При складанні цих теплиць секції ставлять упритул одна до одної, в результаті чого утворюється тунель довжиною 30-36 м.

Рис. 8. Поперечний розріз ангарної теплиці: 1 - фундамент; 2 - цоколь; 3 - бічна засклена стіна; 4 - засклена покрівля; 5 - гребенева балка; 6 - фрамуга; 6а - кватирка; 7 - стояк; 8 - стелажі; 9, 10 - труби водяного обігріву.

Основні роботи (внесення добрив, обробіток грунту, завезення і вивезення ґрунтосуміші) виконують механізовано до встановлення теплиць.

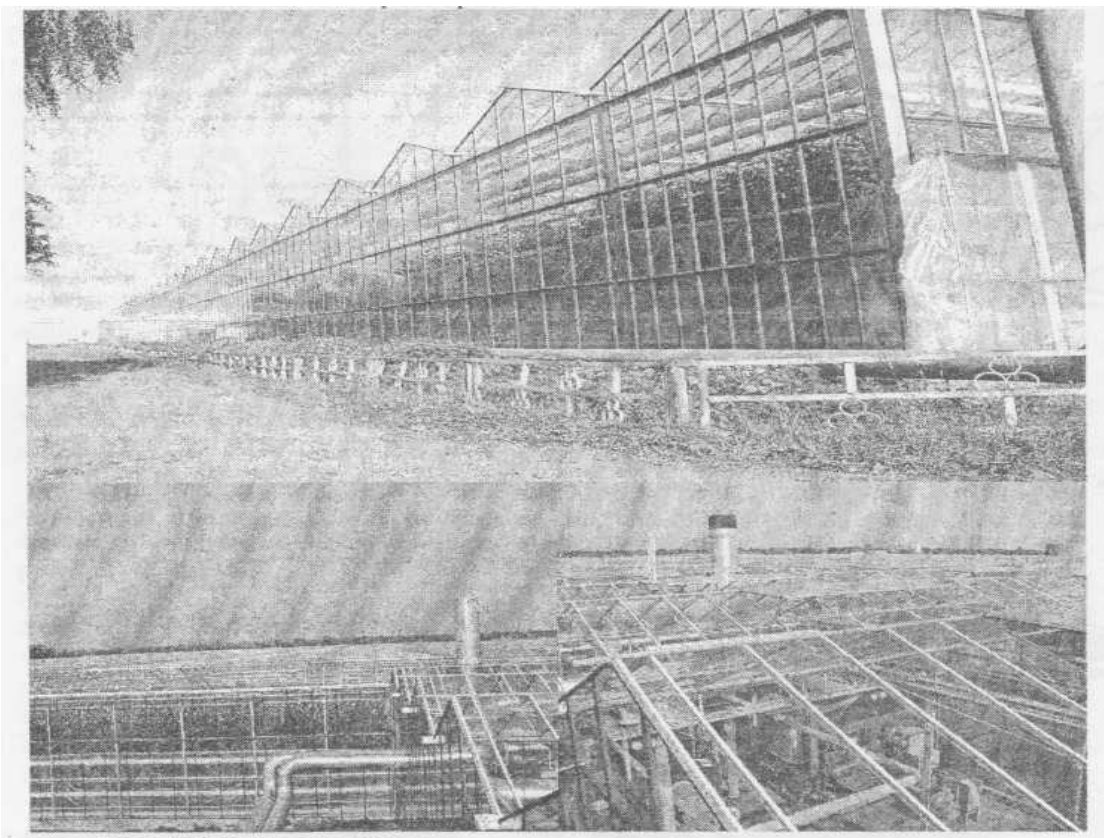

Рис. 11 Блокова теплиця

Блокові теплиці (рис. 11) влаштовують об'єднанням кількох (2, 4, 6 і більше) двосхилих теплиць, між якими внутрішні стіни замінено стояками. Зовнішні стіни по периметру з'єднаних теплиць вкриті прозорими матеріалами. Дах між теплицями з'єднують за допомогою жолобів, по яких стікає вода. Кожну двосхилу теплицю, що входить до складу блока, називають секцією, або ланкою. На жолоби і гребеневий брусок кріплять шпроси. При такій конструкції всі секції блокових теплиць являють собою суцільну споруду.

Інвентарна площа сучасних блокових теплиць становить від 1000 до 10000-30000 м^2 при ширині секцій від 6 до 12 м.

Обладнання теплиць складається з таких систем: для обігріву ґрунту і повітря; зрошення; внесення рідких мінеральних добрив, позакореневих підживлень і обробки рослин пестицидами та подачі вуглекислого газу (у гідропонних - автоматичної подачі живильного розчину до субстрату і його випускання).

Дані про температуру, вологість та інші фактори росту рослин у теплицях передаються датчиками на пульт керування, де зосереджено апаратуру керування автоматикою та контролю за її роботою. В теплиці також передбачено дренаж, електродосвічування, механізми з електроприводом для відкривання фрамуг і система стерилізації ґрунту за допомогою пари. Основні операції з обробітку ґрунту і догляду за рослинами механізовано.

За строками використання теплиці поділяють на зимові (використовують протягом року) - весняні (з кінця лютого - квітня до вересня - жовтня).

Зимові теплиці - це стаціонарні капітальні культиваційні споруди. Вони мають досить масивну конструкцію, стаціонарне перекриття і обладнані достатньою кількістю приладів для регулювання мікроклімату. Обігрів таких теплиць у південних районах розрахований на зниження температури зовнішнього повітря до мінус 20°С і снігове навантаження 10 кг на 1 кг/м^2.

Вентиляційна система їх займає до 50% площі покриття. Для центральних районів обігрів розрахований на зовнішню температуру повітря до мінус 30°С і снігове навантаження 15-25 кг на 1 кг/м^2. Площа вентиляційної системи зменшується до 25%. Такі теплиці придатні для вирощування рослин у найхолоднішу пору року.

У весняних теплицях вирощують овочеві культури протягом весни, літа й осені, тобто при більш сприятливих температурних умовах і освітленні. Такі теплиці мають легшу конструкцію і меншу кількість обігрівальних приладів. Інколи таких приладів зовсім немає, що значно здешевлює вартість теплиць. На Україні використовують переважно весняні теплиці під плівковим покриттям. При обладнанні їх додатковим обігрівом овочеві культури можна вирощувати і в більш ранні строки.

За призначенням теплиці поділяють на розсадні (розвідні) і овочеві.

Розсадні теплиці призначені для вирощування розсади для закритого і відкритого ґрунту та овочевих культур. Овочеві культури

в них висаджують здебільшого після звільнення площі від розсади.

Зимові розсадні теплиці (розсадні відділення) обладнані підґрунтовим і повітряним обігрівом, а також лампами для досвічування розсади. У сучасних тепличних комбінатах під розсадне відділення відведено 0,5 га площі теплиці. Ця площа відділена від овочевої перегородкою і для поліпшення світлового режиму обладнана люмінесцентними лампами ДРЛФ-400 з опромінювачами ОТ-400 та іншими.

Останнім часом значно збільшилася площа плівкових розсадних теплиць. Це пов’язано з тим, що в них порівняно з парниками створюються кращі умови для праці, є можливість механізувати виробничі процеси і вирощувати більш дешеву і якісну розсаду для відкритого ґрунту.

В існуючих тепличних господарствах у весняних теплицях можна вирощувати розсаду овочевих культур у зимовий період і для споруд закритого ґрунту. Для цього розсадне відділення організують у найбільш захищеному від вітрів місці. Воно залежно від культур має займати 6-14% загальної площі теплиць. Розсадні теплиці додатково обладнують обігрівом і накривають подвійним шаром плівки.

Принциповою відмінністю розсадних теплиць, призначених для вирощування розсади для відкритого ґрунту, є створення умов для загартування рослин перед висаджуванням. Для цього не менш як 30% плівкового покриття знімають. Вентиляційні кватирки і вікна розміщують із східного і західного боків при орієнтації теплиць з півночі на південь, щоб рослини опромінювались протягом кількох

годин на добу. Найкраще рослини загартовуються, коли плівку повністю знімають з теплиці за 10 днів до висаджування розсади. Примусова вентиляція менш ефективна для загартування рослин, ніж природна.

За внутрішнім обладнанням і способом вирощування овочевих культур розрізняють ангарні теплиці *стелажні*, в яких в яких грунтосумішка знаходиться в залізобетонних ємностях глибиною 20 см, встановлених на висоті 70-80 см від поверхні ґрунту (нульової точки), *ґрунтові*, в яких рослини ростуть безпосередньо в грунтосумішці (використовують дернову землю, перегній, різні види торфу, солому, тирсу, компост в різних комбінаціях і співвідношеннях) і *гідропонні*, в яких рослини вирощують з використанням твердих інертних матеріалів. При гідропонному методі спеціальні водонепроникні піддони або стелажі обладнані системою подачі та зливу поживного розчину. Коренева система рослин розміщена в природному або штучному інертному субстраті (гравій, гранітний щебінь, керамзит, перліт, вермикуліт). Окремим найбільш розповсюдженим в сучасних умовах є малооб'ємний метод гідропонного вирощування овочів з використанням мінеральної вати, кокосових волокон тощо. Живлення рослин відбувається за допомогою водних розчинів мінеральних солей. Існує також спосіб вирощування рослин – *аеропонний*. За аеропонного методу корені рослин ізольовані від природного світла і знаходяться у камері субстрату, а живлення їх відбувається за рахунок їх періодичного обприскування поживним розчином.

За внутрішньою будовою розрізняють стелажні і ґрунтові

теплиці.

У стелажних теплицях культури вирощують на стелажах. Це значно зменшує коефіцієнт кореневої площі (0,55-0,65), підвищує трудомісткість обслуговування і вартість, внаслідок чого вони займають невеликі площі. У великих двосхилих ангарних теплицях стелажі розміщують упоперек теплиць, а поздовжній прохід роблять посередині. Таке розміщення стелажів сприяє кращому освітленню рослин вранці й увечері та швидшому провітрюванню теплиць. У невеликих теплицях стелажі розміщують уздовж стін. Борти стелажів мають висоту 20 см. Ґрунт у них насипають шаром 20-22 см.

Найзручніші в експлуатації залізобетонні стелажі. Оптимальна ширина їх залежно від розміру і внутрішнього плану теплиці становить 50-180 см. У дні стелажів є отвори для стікання зайвої води.

У стелажних теплицях труби для обігріву вкладають під дно стелажа. Відстань від дна стелажа до грунту не повинна бути меншою за 50 см. Це дає можливість використовувати підстелажний простір для вигонки овочевих культур (цибулі).

Стелажні теплиці використовують здебільшого як розсадні. При вирощуванні розсади над стелажами підвішують люмінесцентні лампи для досвічування рослин.

У ґрунтових теплицях овочеві культури (розсаду) вирощують на ґрунті. У таких теплицях раціональніше використовуємся площа (до 85%), рівномірніше підтримується постійна температура і вологість ґрунту та повітря. В них створюються оптимальні умови для механізації робіт по заміні і обробітку ґрунту, перевезенню врожаю

та інших вантажів. При ширині секції понад 6 м рядки розміщують упоперек теплиці, а основний прохід роблять посередині.

Теплиці, в яких рослини ростуть на інертних субстратах, періодично зволожених живильним розчином, називають *гідропонними*. Як субстрати використовують керамзит, вермикуліт, щебінь гранітний, гравій, перліт, поліетилен гранульований, гродан тощо.

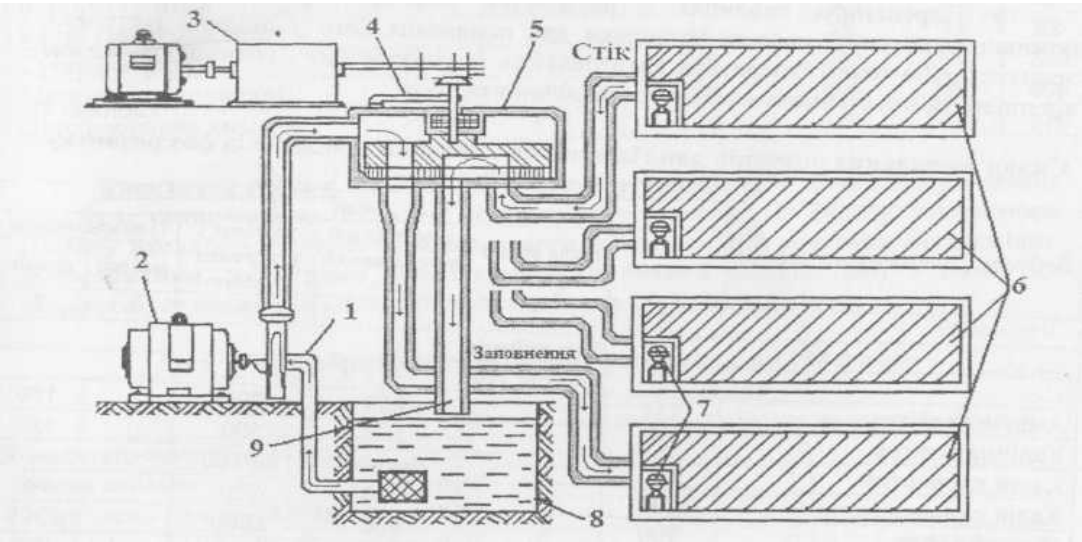

Вони обладнанні сучасним автоматичним управлінням для регулювання обігріву, подавання вуглекислого газу, поливів. живлення та боротьби з хворобами і шкідниками (рис. 12).

Рис. 12. *Схема установки УкрНДІпросільгоспу для подавання розчину в гідропонну теплицю:* 1 - забірний трубопровід; 2 - електродвигун; 3 - редуктор; 4 - кінцеві вмикачі; 5 - верхня кришка розподільника; 6 - теплиці; 7 - поплавкове реле; 8 - резервуар; 9 - зливний трубопровід

Суть гідропонного способу полягає в тому, що культури вирощують не на ґрунті, а на різних мінеральних і органічних субстратах, якими заповнюють водонепроникні піддони, стелажі. Субстрати регулярно зволожують розчином мінеральних солей у

відповідній концентрації.

Піддони виготовляють різних розмірів 220-250 мм завглибшки. Посередині роблять дренажні заглиблення, по яких подається і стікає розчин. Щоб заглиблення не забивалися субстратом, зверху їх закривають бетонними напівкруглими плитами, шифером з перфораціями тощо. Піддони і стелажі встановлюють під невеликим кутом (0,003-0,005°) до резервуара.

У гідропонних теплицях є резервуари для приготування і зберігання поживного розчину, насосні установки для подавання його у піддони і стелажі, дренаж, труби тощо. Резервуари виготовляють із залізобетону і розміщують нижче від піддонів, під стелажами або в міжтепличниках.

Живильний розчин. Концентрація поживних речовин у живильному розчині має бути оптимальною протягом вегетаційного періоду. До складу живильного розчину входять усі елементи мінерального живлення. Він має бути фізіологічне зрівноваженим, тобто різко не змінювати свій склад і реакцію (pH). У ньому не повинно бути надмірної кількості іонів, особливо Cl, K, NH_4, NH_3.

Таблиця 1

Склад живильних розчинів для гідропонних теплиць залежно від фаз розвитку культур, г на 1000 л води

Добриво, елемент живлення	Фаза					
	розсада	після висад жування	інтенсивний вегетативний ріст	цвітіння і утворення плодів	Плодоношення	
					масове	кінцеве
1	2	3	4	5	6	7
для огірків						
рецепт ІОБ						
Аміачна селітра	334		250	200		150
Калійна селітра	166		500	500		550
Калій хлористий	100		50-100	50-100		50-100
Калій сірчанокислий	400		100	200		400
Суперфосфат	900		900	1000		1300
Магній сірчанокислий	300		300	400		500
Рецепт «Київська овочева фабрика» у зимово-весняний період						
Аміачна селітра	200	200	228	228	285	285
Калійна селітра	360	468	504	720	720	720
Калій сірчанокислий	-	-	57	-	44	
Суперфосфат	272	160	160	240	320	80
Магній сірчанокислий	300	350	500	500	400	400
Ортофосфорна кислота	170	170	170	170	170	170
Рецепт «Київська овочева фабрика» в осінній період						
Аміачна селітра	200	228	285	228	171	57
Калійна селітра	360	576	720	720	720	790
Калій сірчанокислий	-	-	44	88	88	88
Суперфосфат	272	160	240	240	320	160
Магній сірчанокислий	300	300	400	400	400	300
Ортофосфорна кислота	170	170	170	170	170	170
Для помідорів						
зимово-весняний період						

1	2	3	4	5	6	7
Аміачна селітра	200	114	228	228	285	171
Калійна селітра	360	720	720	720	720	720
Калій сірчанокислий	-	-	-	45	90	-
Суперфосфат	272	240	240	360	240	120
Магній сірчанокислий	300	400	500	500	500	400
Ортофосфорна кислота	170	170	170	170	170	170
осінньо-зимовий період						
Аміачна селітра	200	228	228	228	171	57
Калійна селітра	360	720	720	720	720	720
Калій сірчанокислий	-	-	44	88	88	88
Суперфосфат	272	240	240	240	360	240
Магній сірчанокислий	300	400	400	400	500	400
Ортофосфорна кислота	170	170	170	170	170	170

Таблиця 2

Дози мікродобрив для живильних розчинів, г на 100 л води

Мікродобриво	Рецепт «Київська овочева фабрика»	
Залізо сірчанокисле окисне	10	6
Борна кислота	0,72	1,5
Марганець сірчанокислий	0,45	1,0
Цинк сірчанокислий	0,06	0,1
Мідь сірчанокисла	0,02	0,2
Кобальт азотнокислий	0,02	0,1
Молібденовокислий амоній	0,02	0,1

Контрольні питання:

1. Як класифікують зимові теплиці ангарного типу за виробничим призначенням?
2. Як класифікують зимові теплиці ангарного типу за внутрішнім обладнанням і способом вирощування овочевих культур?
3. Назвіть показники, що характеризують параметри теплиці? Дайте їм визначення.
4. Вкажіть основні елементи конструкції зимових теплиць ангарного типу.
5. Якими системами для підтримання мікроклімату обладнані зимові теплиці ангарного типу?
6. Яку товщину скла застосовують для засклення зимових теплиць ангарного типу?

ПРАКТИЧНА РОБОТА 4
ҐРУНТИ І СУБСТРАТИ ДЛЯ СПОРУД ЗАКРИТОГО ГРУНТУ

Мета : оволодіти методикою розрахунку потреби грунтосуміші для парників і теплиць.

Завдання: 1. Опрацювати тему за рекомендованою літературою і методичними вказівками.

2. За умовою індивідуального завдання розрахувати об’єм грунтосуміші для засипки в парники і виготовлення поживних горщечків, органічних добрив, розпушуючих матеріалів для плівкових розсадних теплиць, добрив джо складу грунтосумішей.

У спорудах закритого ґрунту використовують ґрунти з високим

вмістом поживних речовин, значною повітропроникністю і вбирною здатністю. Вони повинні бути чистими від збудників хвороб, шкідників і бур'янів, легкими за механічним складом, родючими і зберігати водостійку структуру протягом вегетаційного періоду. Вміст органічної речовини у них має бути не меншим за 20% (табл. 1).

Таблиця 1

Орієнтований склад грунтосумішей для теплиць і парників

Компоненти	Співвідношення компонентів, %
Для теплиць	
Торф низинний	100
Торф верховий	100
Тирса хвойних порід	100
Торф низинний + земля дернова	60-90 : 10-40
Торф низинний + земля дернова + перегній	50-60 : 10-30 : 10-20
земля дернова + перегній	60-80 : 20-40
Торф низинний або перехідний + земля дернова + тирсовий гній	40-50 : 20-40 : 20-30
Торф верховий + гній ВРХ	80-90 : 10-20
Для парників	
земля дернова + перегній	50-70 : 30-50
земля дернова + торф + перегній	34 : 33 : 33
земля парникова + перегній	50-70 : 30-50
земля дернова суглинкова + перегній+пісок	60 : 30 : 10

Субстрати. Для вирощування рослин без ґрунту використовують різні мінеральні та органічні субстрати: пісок, гравій, щебінь, керамзит, вермикуліт перліт, вулканічний шлак, скломатеріали (вату, гранули), гродан, вілен Є2, губчасті, гумові та різні полімерні матеріали (табл. 2).

Таблиця 2

Субстрати для гідропонних теплиць та їх фізичні властивості

Субстрат	Розмір часток мм	Об'ємна маса, т/м^3	Волого ємкість, % об'єму	Водоутримна здат-ність, % об'єму	Пористість, % об'єму	Щільність г/см^3	Тривалість використання років
Вермикуліт	1-3	0,19	86	64	91	2,10	3
Вілен Є2	-	0,37	75	80	95	0,01	1-2
Гравій	3-5	1,60	43	9	43	2,80	10
Керамзит	1-3	0,61	53	30	77	2,70	7
Гродан	-	0,087	75	82	97	-	2
Мінпласт	1-3	0,37	38	-	71	4,40	7
Перліт	1-3	0,25	52	51	88	2,10	10
Пісок	0,3-2	1,55	37-40	20	40	2,10	10
Поліетилен гранульований	3-5	0,48	50	3	49	0,95	7
Щебінь	5-25	1,60	40	10	43	2,80	10

Гідропонні субстрати повинні бути відносно інертними, хімічно чистими, добре змочуватись, забезпечувати доступ розчину до кореневої системи і мати слабкокислу або нейтральну реакцію. Щоб видалити всі мулисті домішки, мінеральні субстрати перед використанням старанно промивають, а після завантаження у піддони зафосфачують 2-3% витяжкою суперфосфату (протягом доби). Велику увагу приділяють виготовленню субстратів з іонообмінних

матеріалів. Такі субстрати можна на кілька сезонів збагачувати іонами поживних речовин, необхідних для росту і плодоношення.

Кращими з мінеральних субстратів є гранітний щебінь з розміром частинок 5- 15 мм і гравій - 3-12 мм. Чим більші частинки субстрату, тим менша його водоутримуюча здатність. Вміст у субстратах карбонатних включень негативно позначається на розвитку рослин. Це пов'язано з тим, що у живильний розчин виділяється кальцій, який підлуговує середовище, зв’язує фосфорну кислоту і послаблює засвоєння рослинами магнію.

В Україні в гідропонних теплицях почали використовувати субстрат Вілен Є2 (мінеральну вату) у вигляді плит довжиною 100 см, шириною 50 см і товщиною 8 см. Він стерильний, без запаху, стійкий проти розкладання мікроорганізмами, активного поживного розчину, сухої пари (при пропарюванні), витримує температуру до 150°С, не містить токсичних речовин, pH близьке до нейтрального. В одній заводській упаковці 8 плит. На 1 га теплиці потрібно 300 $м^3$ мінерального субстрату. Плити вкладаються на пісок рядами (де будуть висаджувати розсаду).

Потребу в грунтосуміші для засипання в парники і виготовлення поживних горщечків розраховують за нормативними даними, взятими з довідників.

Шар грунтосуміші в парниках з біологічним обігрівом, парниках при вирощуванні сіянців віком до 16-20 діб має становити не менше 12-14 см, при вирощуванні розсади без пікірування від сівби до висаджування у відкритий грунт у парниках з біологічним обігрівом 18-25 см, при вирощуванні рослин у поживних горшечках 6-8 см.

Шар грунтосуміші товщиною в 1 см на площі парникової рами має об'єм 0,015 $м^3$.

Для виготовлення перегнійно-торфяно-земляних горшечків чи кубиків вихід з 1 $м^3$ сумішки має таку їх кількість:

розміром 4,5 х 4,5 х 4,5 см – 10 тис. шт.;

розміром 6 х 6 х 6 см – 4,5 тис. шт.;

розміром 8 х 8 х 8 см – 2 тис. шт.;

розміром 10 х 10 х 10 см – 1,2-1,5 тис. шт.

Склад сумішки для розсадних кубиків, горшечків і касет, %:

1) торф 40 + перегній 40 + дернова земля 20;

2) торф 60 + перегній 20 + дернова земля 20;

3) торф низинний 60 + перегній 20 + дернова земля 10 + коровяк 10;

4) торф низинний 75 + перегній 25;

5) торф верховий 90 + гній великої рогатої худоби 10;

6) торф низинний 75 + гній великої рогатої худоби 10 + тирса хвойних порід 15.

Для районів, де немає торфу, рекомендовані такі компоненти, %:

1) перегній 80 +дернова земля 20;

2) перегній 70 +дернова земля 30;

3) перегній 50 +дернова земля 40 + тирса хвойних порід 10;

4) перегній 85 +дернова земля 12 + пісок 3;

5) перегній 45 + гній великої рогатої худоби 10 + тирса хвойних порід 45.

Для покращення мінерального живлення розсади до

грунтосумішки для насипних горшечків чи живильних кубиків на 1 $м^3$ додають мінеральні добрива в такій кількості:

1) для капусти 1,5-2 кг аміачної селітри, 2,0-2,5 кг суперфосфату, 0,4-0,6 кг калію сірчанокислого;

2) для помідора, перцю, баклажана – відповідно 1-1,5; 3-5; 1-1,5;

3) для огірка, салату 0,8-1; 1-1,5; 0,5-0,8.

У сумішках без торфу вміст аміачної селітри, суперфосфату зменшують на 20-30%. Калійних добрив зовсім не додають.

Для засипання в парники найчастіше використовують такі грунтосуміші, %

1) перегній 30-35 + дернова земля 50 + низинний торф 15-20;

2) структурний супісковий чорнозем 60-70 + перегній 30-40;

3) структурний суглинистий чорнозем 40+ пісок 20 + перегній 40.

Для збагачення парникової грунтосуміші поживними речовинами на 1 $м^3$ додають 2-3 кг суперфосфату, 1-2 аміачної селітри, 0,5-1 кг сульфату калію.

Визначення об'єму ґрунтосумішки:

Для теплиць:

$$V_{грунтосумішки} = S_{закритого\ грунту} \times h,\ м^3$$

де $V_{грунтосумішки}$ - об'єм ґрунтосумішки, $м^3$;

$S_{закритого\ грунту}$ - площа закритого ґрунту, $м^2$;

h - висота шару ґрунтосумішки, м.

Для парників:

$$V_{ґрунтосумішки} = S_{парннкової\ рами} \times h \times N,\ м^3$$

де $V_{грунтосумішки}$ - об'єм ґрунтосумішки, $м^3$;

$S_{парннкової\ рами}$ - площа парникової рами з розмірами 1,6 х 1,06 м;

h - висота шару ґрунтосумішу, м;

N - кількість парникових рам, шт

Визначення об'єму біопалива:

$V_{біопаливо}=S_{парннкової\ рами} x\ h\ x\ N+S_{парникової\ рами} x\ h\ x\ N\ K$, $м^3$

де $S_{парннкової\ рами}$ – 1,6 м х 1,06 м;

h – висота шару біопалива, м;

N – кількість парникових рам, шт;

К – страхова надбавка (20-30%).

Потреба господарства в грунтосумішках для засипки в парники

1. Потребу грунтогсумішки на одну парникову раму в $м^2$ визначають помноживши корисну площу парникової рами (1,5 $м^2$) на необхідну товщину шару грунтосумішки (наприклад, для розсади горщечкової після пікірування - 8 см, тобто 0,08 м):

1,5 $м^2$ х 0,08 м = 0,12 $м^3$

2. Загальну потребу грунтосумішки на всі парникові рами розраховують як добуток потреби грунтосумішки на одну парникову раму у $м^3$ і загальної кількості рам:

0,12 $м^3$ х 428 п.р. = 51,4 $м^3$

Потребу компонентів грунтосуміші визначають згідно її пропорційного складу.

З метою покращення властивостей грунту в розсадних теплицях при вирощуванні розсади в грунт вносять до 10% піску та розпушуючі матеріали – деревну тирсу, січку соломи, торф, перегній – до 30% об'єму поживного шару, оптимальна товщина якого

становить 10-12 см. На 1 м^2 теплиці це становить 20-25 кг перегною, 9 кг низинного торфу або 1-2 кг повітряно-сухої солом'яної січки.

Потреба господарства в грунтосумішках для виготовлення поживних горшечків

1. Загальну потребу в грунтосуміші для виготовлення поживних горщечків визначають на підставі загальної їх кількості і виходу з 1 м^3 грунтосуміші (наприклад, для розміру горщечків 8х8 см – 2000 шт.):

$$\frac{100000\text{øð .ðîñëèí}}{2000\text{øð .}} = 50 \text{ м}^3 \text{ грунтосуміші.}$$

2. Потребу окремих компонентів грунтосуміші визачають згідно її рекомендованого пропорційного складу.

3. Потребу мінеральних добрив для грунтосуміші горщечків визначають за довідниковими даними.

Контрольні запитання:

1. Назвіть компоненти грунтосумішей для засипки в парники, виготовлення горшечків і заповнення касет.

2. Які субстрати використовують для вирощування рослин без грунту?

3. Яким вимогам повинні відповідати гідропонні субстрати?

4. Назвіть кращі субстрати для гідропонних теплиць.

ПРАКТИЧНА РОБОТА 5
РОЗРАХУНКИ ПОТРЕБИ РОЗСАДИ ДЛЯ ВІДКРИТОГО ГРУНТУ ДЛЯ ВИРОЩУВАННЯ РАННІХ ОВОЧІВ

Мета: оволодіти методикою розрахунку розсади для відкритого грунту і грунтосуміші для її вирощування.

Завдання для самостійної роботи. 1. Опрацювати тему за рекомендованою літературою в методичними вказівками.

2. За умовою індивідуального завдання розрахувати потребу розсади, площу культиваційних споруд для її вирощування, касет, об’єм грунтосумішки для засипки в парники і виготовлення поживних горщечків, органічних добрив, розпушуючих матеріалів для плівкових розсадних теплиць, добрив до скоаду грунтосумішей.

Розсадою – називають молоді, вирощені для висаджування на простійне місце рослини, які ще не почали формувати продуктивні органи.

Метод розсади – спосіб вирощування, за якого рослини спочатку ростуть у спеціально пристосованому місці (теплиці, парнику, розсаднику, ділянці відкритого грунту) з наступним пересаджуванням у поле чи споруду закритого грунту, де вони продовжують рости, розвиватися і формувати врожай.

Розсаду для закритого ґрунту (парників і теплиць) вирощують в зимових теплицях на технічному обігріві, а для відкритого - в парниках і весняних теплицях. Вирощування розсади у весняних плівкових теплицях у 1,5-2 рази дешевше, ніж у парниках. Це пов'язано з тим, що в теплицях кращі умови для регулювання мікроклімату і є можливість механізувати деякі трудомісткі процеси

Розсада вирощена у весняних плівкових теплицях, більш вирівняна за висотою і масою, менш водяниста і краще приживається після пересаджування, ніж з парників.

Розсаду вирощують двома способами - безпосереднім висівом у грунт парника або теплиці та у поживні горщечки або кубики Поживна суміш для парників і теплиць та приготування горщечків або кубиків повинна відповідати таким вимогам: мати високу забезпеченість поживними речовинами, добру повітропроникність, вбирну здатність, водостійку структуру, а ткож не містити збудників хвороб і шкідників.

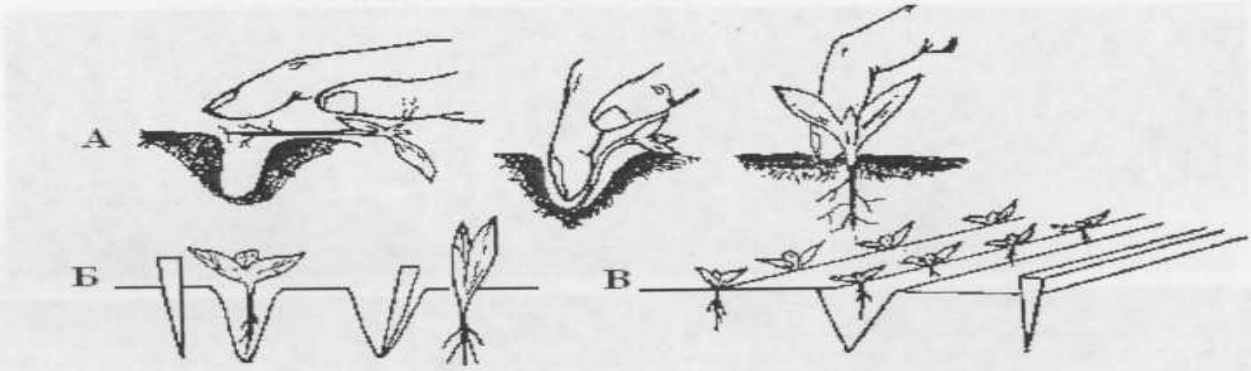

Рис. 1. Способи пікірування сіянців: А - під палець; Б - під кілочок; В - під планку

Розсаду спочатку вирощують загущено (сіянці) з наступним пересаджуванням - пікіруванням, або розріджено - без пікірування. *Пікірування* – пересаджування сіянців на більшу площу живлення для одержання розсади Розсада вирощена з пікіруванням має вирівняні рослини з добре розвиненою корененою сестемою, ефективно використовується площа закритого ґрунту. Сіянці пікірують на початку утворення першого справжнього листка, прищипуючи кінець стрижневого корінця, тому бічні корені краще розгалужуються і займають більший об'єм грунту (рис. 1).

Пікірують розсаду капусти, помідорів, баклажанів. Рослини, які погано переносять пікірування (представники родини гарбузових) вирощують у горщечках (кубиках) без пікірування (рис. 2, 3). При плануванні площі розсадного способу вирощування під кожну культуру виходять з наявності площ закритого ґрунту, призначеного для вирощування розсади.

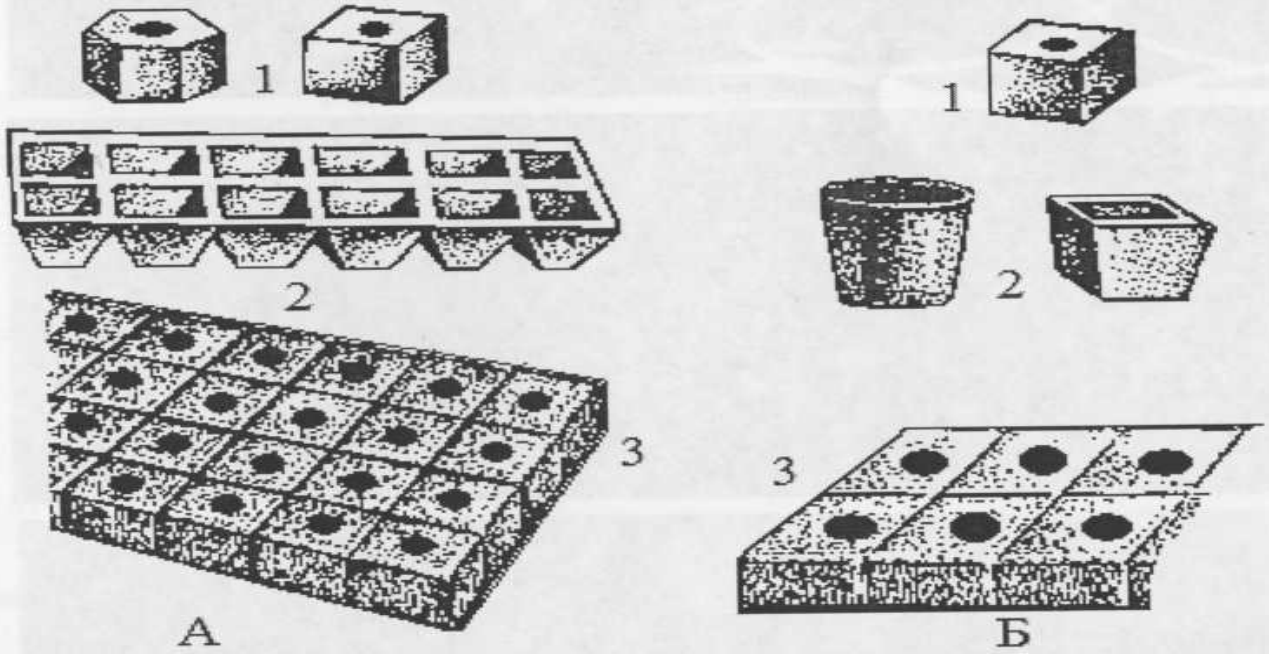

Рис. 2. Поживні кубики, горщики і блоки для вирощування розсади: А - капусти, Б - помідорів і огірків; 1 - торфоперегнійні кубики; 2 - торф'яні насипні горщики; 3 - торфоблоки

Потрібну кількість розсади для відкритого грунту визначають з урахуванням відповідної схеми розміщення і кількості рослин на 1 га. Схеми розміщення рослин і площі живлення їх у відкритому грунті залежать від біологічних особливостей виду, групи стиглості, сорту, а також родючості грунту, зрошення, способу збирання тощо.

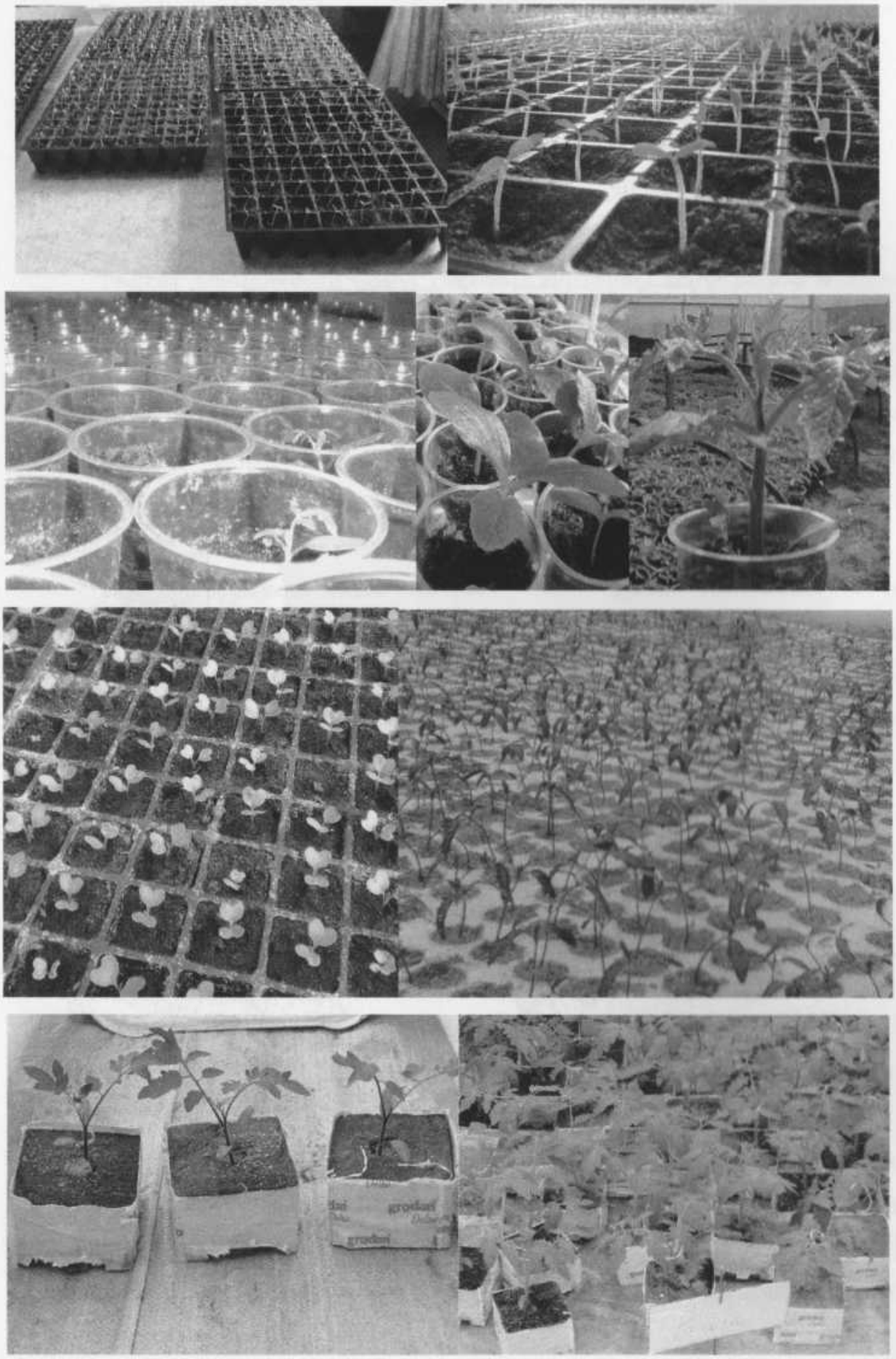

Рис. 3. Загальний вигляд вирощування розсади

Середня кількість рослин на 1 га така (тис. шт.):

- *капусти білоголової* ранньостиглих сортів 40-48, середньостиглих – 35-38, пізньостиглих – 20-28, цвітної, броколі, кольрабі – 48-55, червоноголової і савойської 28-37, брюссельської 25-28;

- *помідора* ранньостиглих сортів з детермінантним стеблом 46-48, із звичайним (індетермінантним) стеблом 28040, із штамбовим стеблом 48-56.

Перцю солодкого 70-110; *баклажана* 48-57; *селери* 85-115;

Цибулі порею 120-150; цибулі ріпчастої 500-1200; огірка60-70; дині, кабачка 10-14; кавуна 5-8.

Плануючи потребу в розсаді, враховують страховий фрнд для підсажування. Для розсади в горшечках страховий фонд становить 3-5%, а для безгоршечкової 7-10% від теоретично розрахованої кількості. Строки висаджування розсади залежать від вимогливості до тепла. Вони повинні бути такими, щоб тепло вимогливі культури не потрапили під весняні приморозки.

Визначення площі живлення однієї рослини:

при стрічковому способу садіння розсади у відкритий ґрунт:

$$S = \frac{M + m \times (n - 1)}{n} \times l, \text{ м}^2$$

де S - площа живлення однієї рослини, м^2;

M - відстань між стрічками, м;

m - відстань між рядками у стрічці, м;

n - кількість рядків у стрічці;

При широкорядному способі садіння розсади у відкритий грунт:

$S_{\text{однієї рослини}} = M \times l$, м^2

де S - площа живлення однієї рослини, $м^2$;

М - ширина міжряддя, м;

l - відстань між рослинами у рядку, м.

Визначення густоти стояння рослин:

$$Г = кількість\ м^2\ в\ 1\ гектарі\ /\ S\ м^2,\ рослин/га$$

де Г - густота стояння рослин, шт./га;

S - площа живлення однієї рослини, $м^2$.

Визначення потреба розсади на всю площу вирощування:

$А_х$=Г х S+Г х S х К, тис.рослин/га;

де $А_х$ - потреба розсади, тис. рослин на всю площу вирощування;

Г - потреба в розсаді, тис. рослин/га;

S - площа вирощування, га;

К - страхова надбавка (20%).

Приклад *розрахунків потреби розсади овочевих культур.*

Завдання. Визначити потребу господарства в розсаді капусти ранньостиглої на 2 га поля.

1. Площа живлення однієї рослини за схеми посадки 70х30 см становить 2100 $см^2$ (0,21 $м^2$);

2. Кількість розсади для 1 га (без страхового фонду) становить:

$$\frac{1000\ ì^2}{0.21\ ì^2} = 47619 \text{ шт.}$$

3. Розмір страхового фонду для горщечкової розсади 5% (на 1 га) становить:

$$\frac{47619\ øò\ .-100\%}{Xøò\ .-5\%}$$

$$X = \frac{47619 øò \times 5\%}{100\%} = 2381 øò$$

4. Потреба розсади з врахуванням страхового фонду для 1 га:

47619 шт./га + 23814 шт./га = 50000 шт./га

5. Сумарна потреба господарства в розсаді:

50000 шт./га х 2 га = 100000 шт.

Отже, для забезпечення 2 га відкритого грунту розсадою господарства потрібно виростити чи закупити 100000 шт стандартної розсади капусти ранньостиглої.

Розрахунок площі споруд закритого грунту для вирощування розсади

Потреба господарства в парникових рамах для вирощування розсади у парниках:

1. Визначаємо кількість сіянців, які можна виростити під однією парниковою рамою, якщо одна рослина займає, наприклад, площу 6 см^2:

$$\frac{1{,}5 ì^2}{0{,}0006 ì^2} àáî \frac{15000 ñì^2}{6 ñì^2} = 2500 \text{ шт.}$$

2. Розраховуємо кількість парникових рам, необхідну для вирощування загальної потреби – 100000 шт. сіянців до пікірування:

$$\frac{100000 øò}{2500 øò} = 40 \text{ парникових рам}$$

3. Кількість розсади, яку можна виростити під однією парниковою рамою після пікірування сіянців за схемою розміщення 8х8 см, тобто, з площею живлення 64 см^3 становить:

$$\frac{15000 ñì^2}{64 ñì^2} \text{ або } \frac{1{,}5 ì^2}{0{,}0064 ì^2} = 234 \text{ шт.}$$

4. Кількість парникових рам для вирощування 100000 шт.

розсади пісоя пікірування, розраховують поділивши загальну кількість розсади на вихід розсади з однієї парникової рами:

$$\frac{100000}{234\text{øòò}} = 427{,}4 = 428\ \textit{рам}$$

Потреба господарства в площі плівкової теплиці для вирощування розсади

Якщо господарство має плівкові теплиці, розрахунки виконуємо за аналогічним принципом:

1. Визначаємокількість сіянців, які можна виростити на 1 м^2 плівкової теплиці, якщо одна рослина займає площу 6 см^2:

$$\frac{1{,}0\text{ì}^2}{0{,}0006\text{ì}^2}\ \textit{або}\ \frac{10000\text{ñì}^2}{6\text{ñì}^2} = 1667\ \textit{шт.}$$

2. Розраховуємо площу м^2 плівкової таблиці, необхідну для вирощування 100000 шт. сіянців до пікірування:

$$\frac{100000\text{øòò}}{1667\text{øòò}} = 60\ \textit{м}^2$$

3. Кількість розсади, яку можна виростити на 1 м^2 плівкової теплиці після пікірування сіянців за схемою розміщення 8х8 см, з площею живлення 64 см^2 становить:

$$\frac{1{,}0\text{ì}^2}{0{,}0064\text{ì}^2}\ \textit{або}\ \frac{10000\text{ñì}^2}{64\text{ñì}^2} = 156\ \textit{шт.}$$

4. Площу м^{2}плівкової теплиці, необхідної для вирощування 100000 шт. розсади після пікірування сіянців, розраховують поділивши загальну кількість розсади на вихід розсади з 1 м^2:

$$\frac{100000\text{øòò}}{156\text{øòò}} = 641\ \textit{м}^2.$$

Отже, для забезпечення 2 га відкритого грунту розсадою капусти ранньої господарство має використати 428 парникових рам або 641 м^2 плівкових теплиць.

ПРИКЛАДИ РОЗВ'ЯЗАННЯ ЗАДАЧ

Завдання 1

Визначити потребу розсади**,** площу закритого грунту для вирощування ранньої капусти на площі 12 га, схема висадки у відкритий грунт (90+50) х 25 см, а діловий вихід розсади з 1 м^2 закритого ґрунту 170 шт.

Хід розв'язання

1. Визначимо площу живлення однієї рослини капусти ранньої за формулою:

$$S = \frac{M + m \times (n - 1)}{n} \times l \text{, м}^2$$

$$S = \frac{90\tilde{n}\grave{i} + 50\tilde{n}\grave{i} \times (2-1)}{2} \text{ х 25 см = 1750 см}^2 \approx 0{,}175 \text{ м}^2$$

2. Визначимо потребу в розсаді капусти ранньої за формулою:

Г = Кількість м^2 в гектарі / S м^2, рослин/га

$$\tilde{A} = \frac{10000\grave{i}^{\,2}}{0{,}175\grave{i}^{\,2}} = 57142 \text{ рослин/га} \approx 57 \text{ тис. рослин/га.}$$

4. Визначаємо потребу розсади капусти ранньої на всю площу за формулою:

A_x=ГхS+ ГхSхK,

Де К – страхова надбавка 20% тис.рослин /га; A_x =57 тис.рослин/га х 12 га+57 тис. рослин/га х 12 га х 0,2 = 820,8 тис. рослин/га;

5. Визначаємо на якій площі буде вирощуватися розсада за формулою:

$$S_{\text{çàêðèòîãî ãðóíòó}} = \frac{\grave{A}_{\delta}}{\grave{A}_2} \text{, м}^2;$$

$$S_{çàêðèòîãî\ ãðóíòó} = \frac{820800øò}{170øò\ /\ ì^2} = 4827\ м^2$$

Вілповідь: на площу 12 га необхідно 820,8 тис. рослин розсади, яку будуть вирощуваьти на 4828 м^2 закритого грунту.

Завдання 2

Визначити площу закритого ґрунту**,** об'єм ґрунтосуміші для вирощування 684 тис. розсади капусти**,** якщо сіянці буде вирощуватися за схемою 4х1 см, а розсаду за схемою 6х5 см.

Хід розв'язання

1. Визначимо площу живлення однієї рослини сіянців капусти за формулою:

$$S_{îäí³º¿\ ðîñëèíè\ ñ³ÿíöÿ} = Ì \times l, ì^2;$$

$$S_{îäí³â º¿\ ðîñëèíè\ ñ³ÿíöÿ} = 4ñì \times 1ñì = 4ñì^2 = 0{,}0004ì^2.$$

2. Визначимо площу закритого грунту для вирощування сіянців капусти за формулою:

$$S_{çàêðèòîãî\ ãðóíòó} = S_{îäí³º¿\ ðîñëèíè} \times À_ð, ì^2,$$

$S_{çàêðèòîãî\ ãðóíòó} = 0{,}0004ì^2 \times 684000$ рослин розсади = 273,6 м$^{2.}$

3. Визначимо об’єм грунтосуміші за формулою:

$V_{грунтосуміші}$ = 273,6 м^{2}х0,1 м = 27,4 м^3.

4. Визначимо площу живлення однієї рослини капусти за формулою:

$S_{однієї\ рослини}$= *М* х *l*,м^2;

$S_{однієї\ рослини}$= 6 см х 5 см = 30 см^2=0,003 м^2.

5. Визначимо площу закритого грунту для вирощування розсади капусти за формулою:

$$S_{çàêðèòîãî\ ãðóíòó} = S_{îäí³º¿\ ðîñëèíè} \times À_ð, ì^2,$$

$S_{закритого\ грунту}$ = 0,003 м^2 х 684000 рослин розсади = 2052 м^2.

6. Визначимо об’єм грунтосуміші за формулою:

$V_{грунтосуміші}$= $S_{закритого\ грунту}$ х h, м^3 (де h – висота грунтосуміші, м);

$V_{грунтосуміші}$=2052 м^2 х 0,1 м = 205,1 м^3.

Відповідь: для вирощування 684 тис. рослин розсади капусти необхідно 273,6 м^2 закритого грунту та 27,4 м^3 грунтосуміші для вирощування сіянців, а для вирощування розсади – 2052 м^2 та 205,1 м^3 відповідно.

Завдання 3

Визначити площу закритого ґрунту, об'єм ґрунтосуміші для вирощування 605 тис. розсади капусти**,** якщо розсаду будемо вирощувати за схемою 8х5 см.

Хід розв'язання:

1. Визначимо площу живлення однієї рослини капусти за формулою:

$S_{однієї\ рослини}$= *M* х *l*,м^2;

$S_{однієї\ рослини}$= 8 см х 5 см = 40 см^2=0,004 м^2.

2. Визначимо площу закритого грунту для вирощування розсади капусти за формулою:

$S_{çàêðèòîãî\ ãðóíòó} = S_{ïàïº¿\ ðîñëèíè} \times À_{ð}, ì^2$,

$S_{закритого\ грунту}$ = 0,004 м^2 х 605000 рослин розсади = 2420 м^2.

3. Визначимо об’єм грунтосуміші за формулою:

$V_{грунтосуміші}$= $S_{закритого\ грунту}$ х h, м^3 (де h – висота грунтосуміші, м);

$V_{грунтосуміші}$=2420 м^2 х 0,1 м = 242 м^3.

Відповідь: для вирощування 605 тис. рослин розсади капусти необхідно 2420 м^2 закритого грунту та 242 м^3 грунтосуміші.

Завдання 4

Визначити на якій відстані треба висаджувати розсаду капусти, щоб забезпечити густоту стояння 59 тис. рослин/га, садіння буде проведено широкорядно за ширини міжряддя 70 см.

Хід розв'язання:

1. Визначимо площу живлення однієї рослини капусти за формулою:

S = *кількість м^2 в 1 гектарі/густоту стояння, шт., м^2/рослину*;

2. Визначимо на якій відстані необхідно висаджувати розсаду капусти з формули:

$S_{\text{однієї рослини}} = M \text{ x } l, м^2$;

$$l = \frac{S_{\text{ïäí³º¿ ðîñëèíè}}}{l}, \text{ м};$$

$$l = \frac{0.169\,ì^2 / ðîñëèíó}{0,7ì} = 0,241ì = 24,1ñì\ .$$

Відповідь: для забезпечення на 1 га 59 тис. рослин капусти при садінні з шириною міжряддя 70 см необхідно висаджувати одну від одної через 24,1 см.

Завдання 5

Визначити скільки повинно бути рослин на 1 погонному метрі пізньої капусти**,** щоб забезпечити густоту стояння рослин 30 тис./га з шириною міжряддя 90 см.

Хід розв'язання:

1. Визначимо кількість погонних метрів в 1 гектарі за ширини міжряддя 90 см за формулою:

$$Õ = \frac{Ê^3ëüê^3ñòüì^2 â1ãåêòàð^3}{Øèðèíàì^3æð\ ÿääÿ, ì}, \text{ м},$$

$\tilde{O} = \frac{10000\grave{i}^{2}}{0{,}90\grave{i}} = 11111$ погонних метра.

2. Визначаємо кількість рослин капусти пізньої на 1 погонному метрі за формулою:

$\grave{A} = \frac{\grave{A}_{\eth}}{\tilde{O}}$, рослин на погонний метр,

$\grave{A} = \frac{30000\o\grave{o}}{11111\ii\tilde{a}\hat{i}\acute{i}\grave{e}\eth\grave{i}\mathring{a} \quad \grave{o}\eth\grave{a}} = 2{,}7\ \eth\hat{i}\tilde{n}\ddot{e}\grave{e}\acute{i} \ / \ \ii\tilde{a}\hat{i}\acute{i}\acute{i}\grave{e}\acute{e}\grave{i}\mathring{a} \quad \grave{o}\eth$

Відповідь: для забезпечення на 1 га 30 тис. рослин капусти пізньої за ширини міжряддя 90 см необхідно на 1 погонному метрі висадити 2,7 рослин.

Завдання 6

Визначити на якій площі буде висаджено розсаду капусти**,** якщо висадку необхідно провести за схемою 70х25 см, а площа закритого грунту на якій вирощують розсаду становить 1500 м^2 з діловим виходом розсади 165 шт/м^2.

Хід розв'язання:

1. Визначимо скільки розсади капусти буде вирощено на площі 1500 м^2 за формулою:

$A_x = A_1$ х $S_{\text{закритого грунту}}$, рослин;

$A_x =$ 165 шт/м^2 х 1500 м^2 = 247500 рослин.

2. Визначимо площу живлення однієї рослини капусти за формулою:

$S_{\text{однієї рослини}} = M$ х l,м^2;

$S_{\text{однієї рослини}}$= 70 см х 25 см = 1750 см^2 = 0,175 м^2;

3. Визначимо потребу в розсаді капусти за формулою:

Г = Кількість м^2 в гектарі/S м^2+страховий фонд (20%), рослин/га

$\tilde{A} = \frac{10000\grave{i}^{2}}{0{,}175\grave{i}^{2}}$ *+20% = 57142+11428 рослин/га = 68,4. тис. рослин/га.*

4. Визначимо на якій площі буде висаджено розсаду капусти за формулою:

$S = \frac{A_x}{\tilde{A}}$, га,

$S = \frac{247500\,\text{ðîñëèí}}{68400\,\text{ðîñëèí}\ /\ \text{ãà}} = 3{,}6\,\text{ãà}$

Відповідь: висадка розсади буде здійснена на площі 3,6 га.

Завдання 7

Визначити скільки рослин треба висадити на 1 погонному метрі, щоб забезпечити густоту стояння рослин 55 тис**.** рослин/га. Садіння буде проведено за схемою 90+50 см.

Хід розв'язання:

1. Визначимо середнб відстань між рядками за формулою:

$$\grave{I} = \frac{\grave{I}_1 + m}{2}, \text{ м};$$

$\grave{I} = \frac{0{,}9\grave{i} + 0{,}5\grave{i}}{2} = 0{,}7\grave{i}$

2. Визначимо кількість погонних метрів в 1 гектарі за ширини міжряддя 70 см за формулою:

Х=Кількість м^2 в 1 гектарі/ширину міжряддя, м, м;

$\tilde{O} = \frac{10000\grave{i}^{2}}{0{,}70\grave{i}} = 14286$ погонних метра;

3. Визначимо кількість рослин на 1 погонному метрі за формулою:

$\grave{A} = \frac{\grave{A}_{\tilde{o}}}{\tilde{O}}$, рослин на погонний метр,

$\grave{A} = \frac{55000\text{øò}}{14286\text{ïîãîííèõìå}\quad\text{òðà}} = 3{,}8$ рослин/погонний метр.

Відповідь: для забезпечення густоти стояння на 1 га 55 тис. рослин на 1 погонному метрі повинно бути 3,8 рослин.

Завдання 8

Визначити потребу розсади, кількість парникових рам для вирощування розсади перцю, щоб забезпечити нею площу 22 га, схема посадки (90+50) х 18 см, а діловий вихід розсади з 1 рами 500 штук.

Хід розв'язання:

1. Визначимо площу живлення однієї рослини перцю за формулою:

$$S = \frac{M + m \times (n - 1)}{n} \times l, \text{ м}^2;$$

$$S = \frac{90 + 50 \times (2 - 1)}{2} \times 18 \text{ см} = 1260 \text{ см}^2 = 0{,}126 \text{ м}^2.$$

2. Визначимо потребу розсади рослин перцю за формулою:

$$\grave{A}_{\partial} = \frac{\hat{E}^{3}\ddot{e}\ddot{u}\hat{e}^{3}\tilde{n}\grave{o}\ddot{u}\grave{\imath}^{\ 2}\hat{a}\grave{1}\tilde{a}\mathring{a}\hat{e}\grave{o}\grave{a}\eth^{3}}{S\grave{\imath}^{\ 2}}, \text{ рослин/га}$$

$$\grave{A}_{\partial} = \frac{10000\grave{\imath}^{\ 2}}{0{,}126\grave{\imath}^{\ 2}} = 79365 \text{ рослин /га =79,4 тис. рослин/га;}$$

3. Визначимо потребу розсади перцю на всю площу за формулою:

$\grave{A}_{\tilde{o}} = \grave{A}_{\partial} \times S + A_{p} \times S \times K$ (де К – страхова надбавка 20%) тис. рослин/га;

A_x= 79,4 тис.рослин/га х 22 га+79,4 тис.рослин/га х 22 га х 0,2=2096,2 тис. рослин/га;

4. Визначимо потребу парникових рам для вирощування розсади перцю за формулою:

$$N = \frac{A_x}{A_p}, \text{ шт.};$$

$N = \frac{2096200}{500} = 4192{,}4 øò \approx 4200$ шт. парникових рам.

Відповідь: необхідно виростити2096,2 тис. розсади перцю, для цього необхідно 4200 парникових рам.

Завдання 9

Визначити потребу розсади, площі закритого ґрунту для вирощування ранніх помідорів на площі 15 га садіння буде проведено стрічково за схемою (120+60) х 20 см, схема вирощування розсади 8х5 см.

Хід розв'язання:

1. Визначимо площу живлення однієї рослини ранніх помідорів за формулою:

$$S = \frac{M + m \times (n - 1)}{n} \times l, \text{ м}^2;$$

$$S = \frac{120 + 60 \times (2 - 1)}{2} \times 20 = 1800 ñì^2 \approx 0{,}18 ì^2$$

2. Визначимо потребу в розсаді ранніх помідорів за формулою:

Г = Кількість м^2 в гектарі / S м^2, рослин/га

$$Ã = \frac{10000 ì^2}{0{,}18 ì^2} = 55555 \text{ рослин/га} \approx 55{,}6 \text{ тис. рослин/га}.$$

3. Визначимо потребу розсади ранніх помідорів на 15 га за формулою:

$Àõ = Ã \times S + Ã \times S \times K$ (де К – страхова надбавка 20%) тис. рослин/га;

A_x=55,6 х 15 га + 55,6 х 15 га х 0,2=1000,8 тис. рослин/га;

4. Визначимоплощу живлення однієї рослини розсади ранніх помідорів за формулою:

$S_{\text{однієї рослини}} = M \times l$, м^2;

$S_{однієї\ рослини}$= 0,08 см х 0,05 см = 0,0004 м^2;

5. Визначимо площу закритого грунту для вирощування розсади за формулою:

$S_{закритого\ грунту}$= $S_{однієї\ рослини}$ х A_x, м^2,

$S_{закритого\ грунту}$=0,004 м^2 х 1000,8 тис. рослин розсади = 4003,2 м^2.

Відповідь: на площу 15 га необхідно 1000,8 тис. рослин розсади, яку будуть вирощувати на 4003,2 м^2 закритого грунту.

Завдання 10

Визначити потребу розсади, кількість парникових рам для вирощування перцю солодкого на площі 30 га садіння буде проведено за схемою 70 х 20 см, схема вирощування розсади 6 х 5 см.

Хід розв'язання:

1. Визначимо площу живлення однієї рослини перцю солодкого за формулою:

$S_{однієї\ рослини}$= *M* х *l*,м^2;

$S_{однієї\ рослини}$= 0,7 см х 0,2 см =0,14 м^2;

2. Визначимо потребу в розсаді перцю солодкого за формулою:

Г = Кількість м^2 в гектарі/S м^2, рослин/га

$\tilde{A} = \frac{10000\grave{i}^{\ 2}}{0{,}14\grave{i}^{\ 2}}$=*71429* рослин/га=71,4 тис.рослин/га.

3. Визначимо потребу розсади перцю солодкого на 30 га за формулою:

$\grave{A}_{\grave{o}} = \tilde{A} \times \mathrm{S} + \tilde{\mathrm{A}} \times S \times K$ (де К – страхова надбавка 20%) тис. рослин/га;

A_x= 71,4 тис.рослин/га х 30 га х 0,2=2570,4 тис. рослин/га;

4. Визначимо площу живлення однієї рослини розсади перцю солодкого за формулою:

$S_{однієї\ рослини\ розсади}$ = *M* х *l*,м^2;

$S_{однієї\ рослини\ розсади}$ =0,06 см х 0,05 см = 0,003 м^2;

5. Визначимо площу живлення однієї рослини розсади перцю солодкого за формулою:

$A_р$= $S_{парникових\ рам\ корисна}$/$S_{однієї\ рослини\ розсади}$, шт.;

$$\grave{A}_{ð} = \frac{15\grave{i}^{\ 2}}{0{,}003\grave{i}^{\ 2}} = 500øð\ .$$

6. Визначимо потребу парникових рам для вирощування розсади перцю солодкого за формулою:

$$N = \frac{A_x}{A_p}, \text{ шт.},$$

$$N = \frac{2570400}{500} = 5140{,}8øð \approx 5140 \text{ шт. парникових рам.}$$

Відповідь: на площу 30 га необхідно 2570,4 тис. рослин розсади і 5140 шт. парникових рам.

Завдання 11

Визначити на якій відстані повинно висадити розсаду ранньої капусти, щоб забезпечити густоту насадження 58 тис. рослин/га садіння буде проведено за схемою 90+50 см.

Хід розв'язання:

1. Визначимо площу живлення однієї рослини капусти за формулою:

S = кількість м^2 в 1 гектарі/густоту стояння, шт., м^2/рослину;

$$S = \frac{10000\grave{i}^{\ 2}}{58000øð} = 0{,}172 \text{ м}^2\text{/рослину;}$$

2. Визначимо середню відстань між рядками за формулою:

$$\grave{I} = \frac{\grave{I}_1 + m}{2}, \text{ м;}$$

$$\grave{I} = \frac{0{,}9\grave{i} + 0{,}5\grave{i}}{2} = 0{,}7\grave{i}$$

3. Визначимо на якій відстані необхідно висаджувати розсаду капусти з формули:

$S_{\text{однієї рослини розсади}} = M \text{ x } l, м^2$; $l = \frac{S}{M}$, м;

$l = \frac{0{,}172 ì^2 / ðîñëèíó}{0{,}7 ì} = 0246 ì = 24{,}6$ см.

Відповідь: для забезпечення на 1 га 58 тис. рослин капусти ранньої при висаджуванні за схемою 90+50 см необхідно розміщувати рослини через 24,6 см.

Завдання 12

Визначити потребу розсади, площу закритого грунту для вирощування ранньої капусти на площі 10 га садіння буде проведено за схемою 70х25 см, схема вирощування розсади 8х6 см.

Хід розв'язання:

1. Визначимо площу живлення однієї рослини капусти ранньої за формулою:

$S_{\text{однієї рослини розсади}} = M \text{ x } l, м^2$;

$S_{\text{однієї рослини розсади}}$=70 см х 25 см = 1750 см^2 = 0,175 м^2.

Визначимо потребу в розсаді капусти ранньої за формулою:

Г = Кількість м^2 в гектарі/S м^2+ страховий фонд (20%), рослин/га

$\tilde{A} = \frac{10000 ì^2}{0{,}175 ì^2}$+20%=57142+11428 рослин/га = 68,4 тис. рослин/га.

3. Визначимо потребу розсади на 10 га за формулою:

A_x=Г х S, тис. рослин;

A_x= 68,4 тис. рослин/га х 10 га = 684 тис. рослин.

4. Визначимо площу живлення однієї рослини розсади капусти ранньої за формулою:

$S_{однієї\ рослини\ розсади} = M$ x l, м^2;

$S_{однієї\ рослини\ розсади}$ =0,08 см x 0,06 см = 0,0048 м^2;

5. Визначимо площу закритого грунту для вирощування розсади за формулою:

$S_{закритого\ грунту} = S_{однієї\ рослини}$ x A_x, м^2

$S_{закритого\ грунту}$ = 0,0048 м^2 x 684000 рослин розсади = 3283,2 м$^{2.}$

Відповідь: для забезпечення розсадою капусти ранньої на 10 га необхідно виростити 684 ти. Рослин розсади на площі 3283,2 м^2.

Завдання 13

Визначити об'єм грунтосумішу*;* землі і перегною для вирощування розсади помідорів на площі 2500 м закритого грунту.

Хід розв'язання:

1. Визначимо об’єм грунтосуміші за формулою:

$V_{грунтосуміші} = S_{закритого\ грунту}$ x h, м^3 (де h – висота грунтосуміші, м);

$V_{грунтосуміші}$ =2500 м^2 x 0,1 м = 250,0 м^3.

2. Визначимо об’єм землі для приготування грунтосуміші за формулою:

$V_{землі}= S_{закритого\ грунту}$ x К, м^3, (де К – частка землі в грунтосуміші (складає 70%);

$V_{землі}$= 250 м^2 x 0,7 = 175 м^3.

3. Визначимо об’єм перегною для приготування грунтосуміші за формулою:

$V_{перегною}=S_{закритого\ грунту}$ x К, м^3, (де К – частка перегною в грунтосуміші (складає 30%);

$V_{перегною}$=250 м^2 x 0,3=75,0 м^3.

Відповідь: для вирощування розсади помідорів необхідно:

грунтосуміші 250,0 м^3, 175,0 м^3 землі та 75,0 м^3 перегною.

Завдання 14

Визначити потребу розсади**,** площу закритого грунту**,** об'єм грунтосумішу для вирощування ранньої капусти на площі 14 га, садіння буде проведено за схемою (90+50) х 25 см, діловий вихід розсади з 1 м^2 - 200 шт.

Хід розв'язання:

1. Визначимо площу живлення однієї рослини капусти ранньої за формулою:

$$S = \frac{M + m \times (n-1)}{n} \times l, \text{ м}^2;$$

$$S = \frac{90 + 50 \times (2-1)}{2} \times 25 = 1750 \text{см}^2 \approx 0{,}175 \text{м}^2;$$

2. Визначимо потребу в розсаді капусти ранньої на 1 га за формулою:

Г = Кількість м^2 в гектарі/S м^2, рослин/га

$$\text{Г} = \frac{10000 \text{м}^2}{0{,}175 \text{м}^2} = 57142 \text{ рослин/га} = 57 \text{ тис. рослин/га};$$

3. Визначимо потребу розсади капусти ранньої на 14 га за формулою:

$$\text{А}_{\text{р}} = \text{Г} \times S + \text{Г} \times S \times K$$ (де К – страхова надбавка 20%) тис. рослин/га;

$А_х$=57 х 14 га + 57 х 14 га х 0,2=957,6 тис. рослин/га;

4. Визначимо на якій площі буде вирощуватися розсада за формулою:

$$S_{\text{çàêðèòîãî ãðóíòó}} = \frac{\text{А}_{\text{р}}}{\text{А}_2}, \text{м}^2$$

$$S_{\text{çàêðèòîãî ãðóíòó}} = \frac{957600 \text{шт}}{200 \text{шт} / \text{м}^2} = 4788 \text{м}^2.$$

5. Визначимо об’єм грунтосуміші за формулою:

$V_{грунтосуміші} = S_{закритого\ грунту}$ x h, $м^3$ (де h – висота грунтосуміші, м);

$V_{грунтосуміші}$ = 4788 $м^2$ x 0,1 м = 478,8 $м^3$.

Відповідь: ина площу 14 га необхідно 957,6 тис. олслин розсади, яку будуть вирощувати на 4828 $м^2$ закритого грунту та заготовити 478,8 $м^3$ грунтосуміші.

Завдання 15

Визначити об’єм ґрунтосуміші**,** землі, перегною та біопалива на 2500 штук парникових рам для вирощування розсади баклажану.

Хід розв'язання:

1. Визначаємо об’єм грунтосуміші за формулою:

$V_{грунтосуміші} = S_{парникової\ рами}$ x h x N, $м^3$ (де $S_{парникової\ рами}$ - площа парникової рами з розміром 1,6 x 1,06 м, h – висота шару грунтосуміші, N – кількість парникових рам, шт, м);

$V_{грунтосуміші}$=1,6 м x 1,06 м x 0,1 м x 2500 шт=424 $м^3$.

2. Визначимо об’єм землі для приготування грунтосуміші за формулою:

$V_{землі}= S_{закритого\ грунту}$ x К, $м^3$, (де К – частка землі в грунтосуміші (складає 70%);

$V_{землі}$= 424 $м^2$ x 0,7 = 296,8 $м^3$.

3. Визначимо об’єм перегною для приготування грунтосуміші за формулою:

$V_{перегною}=S_{закритого\ грунту}$ x К, $м^3$, (де К – частка перегною в грунтосуміші (складає 30%);

$V_{перегною}$=424 $м^2$ x 0,3=127,2 $м^3$.

4. Визначимо об’єм біопалива за формулою:

$V_{біопалива}=S_{парникової\ рами}$ x h x N x K, $м^3$, (де $S_{парникової\ рами}$ - 1,6 x

1,06 м, h – висота шару біопалива, м, N – кількість парникових рам, шт, К – страхова надбавка 20%);

$V_{біопалива}$= 1,6 м х 1,06 м х 0,5 м х 2500 шт+1,6 м х 1,06 м х 0,5 м х 2500 шт х 0,2 = 2544 $м^3$.

Відповідь: для вирощування розсади баклажанів необхідно 424,0 $м^3$ грунтосуміші: 296,8 $м^3$ землі, 127,2 $м^3$ перегною та 2544 $м^3$ біопалива.

Завдання 16

Визначити на яку площу можливо забезпечити розсадою баклажану; якщо розсаду будемо вирощувати у 2800 парникових рамах, вихід розсади 480 шт/рама, а схема садіння баклажану буде проведена 70х25 см.

Хід розв'язання:

1. Визначимо площу живлення однієї рослини баклажаназа формулою:

$S_{однієї\ рослини}$ = *М* х *l*,$м^2$;

$S_{однієї\ рослини}$ =0,7 м х 0,25 м = 0,175 $м^2$;

2. Визначимо потребу в розсаді баклажана за формулою:

Г = Кількість $м^2$ в гектарі/S $м^2$рослин/га

$\tilde{A} = \frac{10000\grave{i}^{2}}{0{,}175\grave{i}^{2}}$=57142 рослин/га = 57,1 тис. рослин/га;

3. Визначимо потребу в розсаді баклажана з урахуванням страхового фонду (20%):

*Г=Г+Г*х*К,* де *К* – страхова надбавка 20% тис. рослин/га;

Г=57,1 + 57,1 х 0,2=68,4 тис. рослин/га;

4. Визначимо загальний вихід розсади з паоникових рам за формулою:

$A_x = A_p$ x N, шт.;

A_x=480 шт./рама x 2800 шт. = 1344000 шт.

5. Визначимо на якій площі буде висаджено розсаду баклажана за формулою:

$S = \frac{A_{ð}}{A}$ га; $S = \frac{1344000\,ðîñëèí}{68400\,ðîñëèí\ /\ ãà} = 19{,}6$ га.

Відповідь: висадку розсади буде здійснено на площі 19,6 га

Завдання 17

Визначити потребу розсади, кількість парникових рам**,** об'єм хрунтусумішу для вирощування баклажану на площі 22 га, густота стояння рослин 60 тис/га, а вихід з 1 парникової рами 500 штук

Хід розв'язання:

1. Визначимо потребу розсади баклажану на всю площу за формулою:

$A_x = A_p$ x S + A_p x S x К, (де К–страхова надбавка 20%) тис. рослин/га;

A_x=60,0 тис. рослин/га x 22 га + 60 тис. рослин/га x 22 га x 0,2=1584 тис. рослин/га.

2. Визначимо потребу парникових рам для вирощування розсади баклажана за формулою:

$N = \frac{A_x}{A_p}$, шт., $N = \frac{1584000}{500} = 3168 шт \approx 3160$ шт. парникових рам.

3. Визначимо обєм грунтосумішки за формулою:

$V_{грунтосуміші}$ = $S_{парникової\ рами}$ x h x N, $м^3$ (де $S_{парникової\ рами}$ - площа парникової рами з розміром 1,6 x 1,06 м, h – висота шару грунтосуміші, N – кількість парникових рам, шт, м);

$V_{грунтосуміші}$=1,6 м x 1,06 м x 0,1 м x 3160 шт=536 $м^3$.

Відповідь: необхідновиростити 1584 тис. розсади баклажану, для цього необхідно 3160 парникових рам та 536 $м^3$ грунтосуміші.

Завдання 18

Визначити потребу розсади, площу закритого ґрунту, об'єм ґрунтосумішу, для вирощування ранньої капусти на площі 12 га, густота посадки 56 тис. рослин на 1 га, а діловий вихід розсади 190 шт/$м^2$.

1. Визначимо потребу розсади капусти ранньої на всю площу за формулою:

A_x=A_p x S + A_p x S x К, (де К–страхова надбавка 20%) тис. рослин/га;

A_x=56,0 тис. рослин/га x 12 га + 56,0 тис. рослин/га x 12 га x 0,2=806,4 тис. рослин/га.

2. Визначимо площу закритого грунту за формулою:

$$S_{закритогогрунту} = \frac{A_x}{A_p}, \text{ м}^2;$$

$$S_{закритогогрунту} = \frac{806400\,рослин}{190\,рослин/м^2} = 4244 \text{ м}^2;$$

3. Визначимо об’єм грунтосумішки за формулою:

$V_{грунтосуміші}$ = $S_{закритого\ грунту}$ x h, $м^3$ (де h – висота грунтосуміші, м);

$V_{грунтосуміші}$ = 4244 $м^2$ x 0,1 м = 424,4 $м^3$.

Відповідь: необхідно 806,4 тис. розсади ранньої капусти, 424,4 $м^3$ грунтосумішки, 4244 $м^2$ закритого грунту.

ЗАВДАННЯ ДЛЯ САМОСТІЙНОГО РОЗВ'ЯЗАННЯ

1. Розрахувати потребу розсади, кількість парникових рам, об'єм ґрунтосумішу, землі, перегною та біопалива для вирощування перцю на площі 15 га, схема висадки розсади у відкритий ґрунт 70х20 см, схема вирощування розсади 4х5 см.

2. Розрахувати потребу розсади, кількість парникових, об'єм ґрунтосумішу, землі, перегною та біопалива для вирощування баклажану на площі 5 га, схема висадки розсади у відкритий ґрунт (90+50)х25 см, схема вирощування розсади 4х5 см.

3. Розрахувати потребу розсади, кількість парникових рам, об'єм ґрунтосумішу, землі, перегною та біопалива для вирощування помідорів середніх на площі 15 га, схема висадки розсади у відкритий ґрунт 90х25 см, схема вирощування розсади 6х5 см.

4. Розрахувати потребу розсади, кількість парникових рам, об'єм ґрунтосумішу, землі, перегною та біопалива для вирощування перцю на площі 4 га, схема висадки розсади у відкритий ґрунт 70х18 см, схема вирощування розсади 5х5 см.

5. Розрахувати потребу розсади, кількість парникових, об'єм ґрунтосумішу, землі, перегною та біопалива для вирощування баклажану на площі 3 га, схема висадки розсади у відкритий ґрунт 70х25 см, схема вирощування розсади 5х5 см.

6. Розрахувати потребу розсади, кількість парникових, об'єм ґрунтосумішу, землі, перегною та біопалива для вирощування помідорів середніх на площі 15 га, схема висадки розсади у відкритий ґрунт (120+40)х30 см, схема вирощування розсади 6х6 см.

7. Розрахувати потребу розсади, кількість парникових, об'єм

ґрунтосумішу, землі, перегною та біопалива для вирощування перцю на площі 15 га, схема висадки розсади у відкритий ґрунт (80+40+40)х20 см, схема вирощування розсади 5х5 см.

8. Розрахувати потребу розсади, кількість парникових, об'єм ґрунтосумішу, землі, перегною та біопалива для вирощування баклажану на площі 6 га, схема висадки розсади у відкритий ґрунт (90+50)х25 см, схема вирощування розсади 6х4 см.

9. Розрахувати потребу розсади, кількість парникових, об'єм ґрунтосумішу, землі, перегною та біопалива для вирощування перцю на площі 12 га, схема висадки розсади у відкритий ґрунт (90+50)х20 см, схема вирощування розсади 6х3 см.

10. Розрахувати потребу розсади, кількість парникових, об'єм ґрунтосумішу, землі, перегною та біопалива для вирощування перцю на площі 3 га, схема висадки розсади у відкритий ґрунт (90+50)х30 см, схема вирощування розсади 6х4 см.

11. Розрахувати потребу розсади, кількість парникових, об'єм ґрунтосумішу, землі, перегною та біопалива для вирощування перцю на площі 10 га, схема висадки розсади у відкритий ґрунт (90+50)х20 см, схема вирощування розсади 5х5 см.

12. Розрахувати потребу розсади, кількість парникових, об'єм ґрунтосумішу, землі, перегною та біопалива для вирощування перцю на площі 8 га, схема висадки розсади у відкритий ґрунт 60х60 см, по дві рослини у гнізді, схема вирощування розсади 4х5 см.

13. Розрахувати потребу розсади, кількість парникових, об'єм ґрунтосумішу, землі, перегною та біопалива для вирощування перцю на площі 6 га, схема висадки розсади у відкритий ґрунт

(80+40+40)х25 см, схема вирощування розсади 6х5 см.

14.Розрахувати потребу розсади, кількість парникових, об'єм ґрунтосумішу, землі, перегною та біопалива для вирощування баклажану на площі 5 га, схема висадки розсади у відкритий ґрунт 70х30 см, схема вирощування розсади 7х5 см.

15. Розрахувати потребу розсади, кількість парникових, об’єм ґрунтосумішу, землі, перегною та біопалива для вирощування баклажану на площі 4 га, схема висадки розсади у відкритий ґрунт (90+50)х30 см, схема вирощування розсади 4х5 см.

16. Розрахувати потребу розсади, кількість парникових, об'єм ґрунтосумішу, землі, перегною та біопалива для вирощування перцю на площі 8 га, схема висадки розсади у відкритий ґрунт 70х25 см, схема вирощування розсади 5х5 см.

17. Розрахувати потребу розсади, кількість парникових, об’єм ґрунтосумішу, землі, перегною та біопалива для вирощування баклажану на площі 4 га, схема висадки розсади у відкритий ґрунт (90+50)х28 см, схема вирощування розсади 6х4 см.

18. Розрахувати потребу розсади, кількість парникових, об'єм ґрунтосумішу, землі, перегною та біопалива для вирощування перцю на площі 9 га, схема висадки розсади у відкритий ґрунт 70х22 см, схема вирощування розсади 7х3 см.

19. Розрахувати потребу розсади, кількість парникових, об’єм ґрунтосумішу, землі, перегною та біопалива для вирощування перцю на площі 10 га, схема висадки розсади у відкритий ґрунт (90+50)х20 см, схема вирощування розсади 6х3 см.

20. Розрахувати потребу розсади, кількість парникових, об'єм

ґрунтосумішу, землі, перегною та біопалива для вирощування баклажану на площі 3 га, схема висадки розсади у відкритий ґрунт 70х20 см, схема вирощування розсади 6х4 см.

21. Розрахувати потребу розсади, кількість парникових, об'єм ґрунтосумішу, землі, перегною та біопалива для вирощування баклажану на площі 5 га, схема висадки розсади у відкритий ґрунт 70х26 см, схема вирощування розсади 6х5 см.

22. Розрахувати потребу розсади, площу закритого ґрунту, об'єм ґрунтосумішу, землі та перегною для вирощування помідорів ранніх на площі 12 га, схема висадки розсади у відкритий ґрунт 120+60х20 см, схема вирощування розсади 6х5 см, а сіянців 3х1,5 см.

23. Розрахувати потребу розсади, площу закритого ґрунту, об'єм ґрунтосумішу, землі та перегною для вирощування помідорів ранніх на площі 15 га, схема висадки розсади у відкритий ґрунт 90х35 см, схема вирощування розсади 6х5 см, а сіянців 3х2 см.

24. Розрахувати потребу розсади, площу закритого ґрунту, об'єм ґрунтосумішу, землі та перегною для вирощування помідорів ранніх на площі 22 га, схема висадки розсади у відкритий ґрунт (90+50)х30 см, схема вирощування розсади 6х5 см, а сіянців 4х1 см.

25. Розрахувати потребу розсади, площу закритого ґрунту, об'єм ґрунтосумішу, землі та перегною для вирощування помідорів ранніх на площі 5 га, схема висадки розсади у відкритий ґрунт (90+50)х25 см, схема вирощування розсади 8х5 см, а сіянців 4х1,5 см.

26. Розрахувати потребу розсади, площу закритого ґрунту, об'єм ґрунтосумішу, землі та перегною для вирощування помідорів ранніх на площі 12 га, схема висадки розсади у відкритий ґрунт 90х25

см, схема вирощування розсади 6х6 см, а сіянців 3х2 см.

27. Розрахувати потребу розсади, площу закритого ґрунту, об’єм ґрунтосумішу, землі та перегною для вирощування помідорів ранніх на площі 12 га, схема висадки розсади у відкритий ґрунт 120+60х25 см, схема вирощування розсади 6х5 см, а сіянців 4х1,5 см.

28. Розрахувати потребу розсади, площу закритого ґрунту, об'єм ґрунтосумішу, землі та перегною для вирощування помідорів ранніх на площі 6 га, схема висадки розсади у відкритий ґрунт 120х20 см, схема вирощування розсади 6х6 см, а сіянців 2х2 см.

29. Розрахувати потребу розсади, площу закритого ґрунту, об'єм ґрунтосумішу, землі та перегною для вирощування помідорів ранніх на площі 4 га, схема висадки розсади у відкритий ґрунт 120+60х30 см, схема вирощування розсади 7х5 см, а сіянців 3х2 см.

30. Розрахувати потребу розсади, площу закритого ґрунту, об'єм ґрунтосумішу, землі та перегною для вирощування помідорів ранніх на площі 7 га, схема висадки розсади у відкритий ґрунт 140х20 см, схема вирощування розсади 8х5 см, а сіянців 3х1 см.

31. Розрахувати потребу розсади, площу закритого ґрунту, об’єм ґрунтосумішу, землі та перегною для вирощування помідорів ранніх на площі 10 га, схема висадки розсади у відкритий ґрунт 90+50х30 см, схема вирощування розсади 8х4 см, а сіянців 3х1,5 см.

32. Розрахувати потребу розсади, площу закритого ґрунту, об’єм ґрунтосумішу, землі та перегною для вирощування помідорів ранніх на площі 16 га, схема висадки розсади у відкритий ґрунт 120+60х25 см, схема вирощування розсади 7х4 см, а сіянців 4х2 см.

33. Розрахувати потребу розсади, площу закритого ґрунту,

об’єм ґрунтосумішу, землі та перегною для вирощування помідорів ранніх на площі 7 га, схема висадки розсади у відкритий ґрунт 140х30 см, схема вирощування розсади 6х6 см, а сіянців 4х1 см.

34. Розрахувати потребу розсади, площу закритого ґрунту, об’єм ґрунтосумішу, землі та перегною для вирощування помідорів ранніх на площі 15 га, схема висадки розсади у відкритий ґрунт 110+30х20 см, схема вирощування розсади 6х6 см, а сіянців 3х1,5 см.

35. Розрахувати потребу розсади, площу закритого ґрунту, об’єм ґрунтосумішу, землі та перегною для вирощування помідорів ранніх на площі 11 га, схема висадки розсади у відкритий ґрунт 120+60х20 см, схема вирощування розсади 8х5 см, а сіянців 3х2 см.

36. Розрахувати потребу розсади, площу закритого ґрунту, об’єм ґрунтосумішу, землі та перегною для вирощування помідорів ранніх на площі 16 га, схема висадки розсади у відкритий ґрунт 120+60х25 см, схема вирощування розсади 7х6 см, а сіянців 4х2 см.

37. Розрахувати потребу розсади, площу закритого ґрунту, об’єм ґрунтосумішу, землі та перегною для вирощування помідорів ранніх на площі 104 га, схема висадки розсади у відкритий ґрунт 140х20 см, схема вирощування розсади 7х5 см, а сіянців 4х1 см.

КОНТРОЛЬНІ ПИТАННЯ:

1. Задачі розсадного вирощування овочевих культур.
2. Які овочеві культури вирощують розсадним способом?
3. Способи вирощування розсади.
4. Що таке вирощування розсади з пікіруванням?
5. Що таке вирощування розсади без пікірування?

6. Яка розсада більш якісна?

7. Яку розсаду овочевих культур вирощують з пікіруванням ?

8. Яку розсаду овочевих культур вирощують без пікіруванням?

9. Розсаду яких овочевих культури вирощують в горщиках, кубиках та ін.?

10. Як визначити потребу розсади на всю площу вирощування?

11. Як визначити площу закритого ґрунту для вирощування розсади ?

12. Як визначити кількість парникових рам для вирощування розсади?

13. Як визначити об’єм ґрунтосумішу для вирощування розсади ?

14. Як визначити об’єм землі, перегною для виготовлення ґрунтосумішу?

15. Як визначити об'єм біопалива для парників ?

16. Яка висота ґрунтосумішу?

17. Яка висота біопалива для парників?

СПИСОК РЕКОМЕНДОВАНОЇ ЛІТЕРАТУРИ

1. Болотских А. С. Овощи Украины / А.С. Болотских. – Харьков : Орбита. – 2001. – 108 с.

2. Гіль Л. С. Сучасні технології овочівництва закритого і відкритого ґрунту. Ч.1. Закритий ґрунт. Навчальний посібник / Л. С. Гіль, А. І. Пашковський, Л. Т. Суліма. – Вінниця : Нова Книга. – 2008. – 368 с.

3. Гіль Л. С. Сучасні технології овочівництва закритого і відкритого ґрунту. Ч.2. Відкритий ґрунт: навчальний посібник / Л. С. Гіль, А. І. Пашковський, Л. Т. Суліма. – Вінниця : Нова Книга. – 2008. – 312 с.

4. Лихацький В. І. Овочівництво / В. І. Лихацький, Ю. Є. Бургарт, В. Д. Васянович. – Ч. 1. – Київ. : Урожай. – 1996. – 301 с.

5. Лихацький В. І. Овочівництво / В. І. Лихацький, Ю. Є. Бургарт, В.Д. Васянович. – Ч. 2. – Київ. : Урожай. – 1996. – 358 с.

6. Лихацький В. І. Овочівництво : практикум / В. І. Лихацький, Ю. Є. Бургарт. – Київ. : Вища школа. – 1994. – 396 с.

Навчальне видання

Овочівництво

Методичні рекомендації

Укладачі: **Нікончук** Наталія Володимирівна
Дробітько Антоніна Вікторівна

Формат 60х84 1/16. Ум. друк. арк. ___.
Тираж ___ прим. Зам. № __

Надруковано у видавничому відділі
Миколаївського національного аграрного університету
54020, м. Миколаїв, вул. Георгія Гонгадзе,9

Свідоцтво суб’єкта видавничої справи ДК № 4490 від 20.02.2013